MĂNG NON - TÀI LIỆU TIỂU HỌC

Chuyên

Soạn bài giảng điện tử Tiểu học

GIÁ CỰC ƯU ĐÃI

Đặt trước bài giảng lớp 5

KẾT NỐI TRI THỨC VỚI CUỘC SỐNG

BỘ KẾT NỐI TRI THỨC

Chân trời sáng tạo

CHÂN TRỜI SÁNG TẠO

MỜI LIÊN HỆ:

Facebook: Măng Non - Tài liệu Tiểu học

Zalo: 0382348780 - 0984848929

Quét mã QR:

KHỞI ĐỘNG

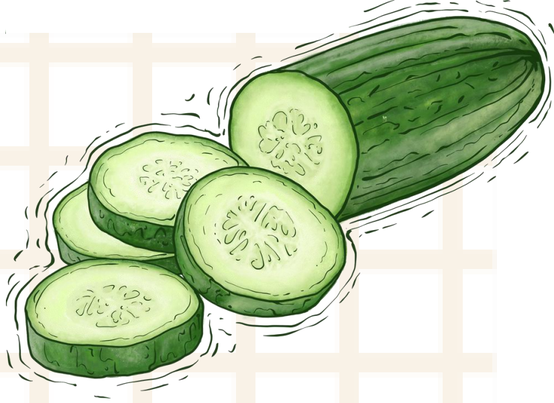

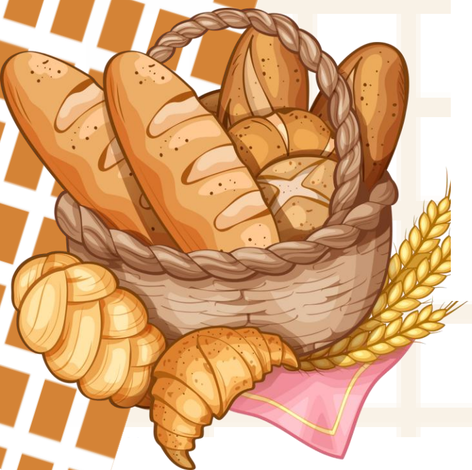

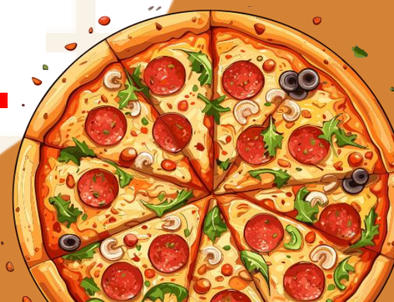

TÍNH:

$$\frac{5}{18} + \frac{7}{6} = \frac{5}{18} + \frac{21}{18} = \frac{5+21}{18} = \frac{26}{18}$$

MUỐN CỘNG HAI PHÂN SỐ KHÁC MẪU SỐ, TA QUY ĐỒNG MẪU SỐ HAI PHÂN SỐ RỒI CỘNG HAI PHÂN SỐ ĐÓ.

TOÁN 4

KẾT NỐI TRI THỨC
VỚI CUỘC SỐNG

PHÉPTRỪ HAI PHÂN SỐ CÙNG MẪU SỐ

Trang 80

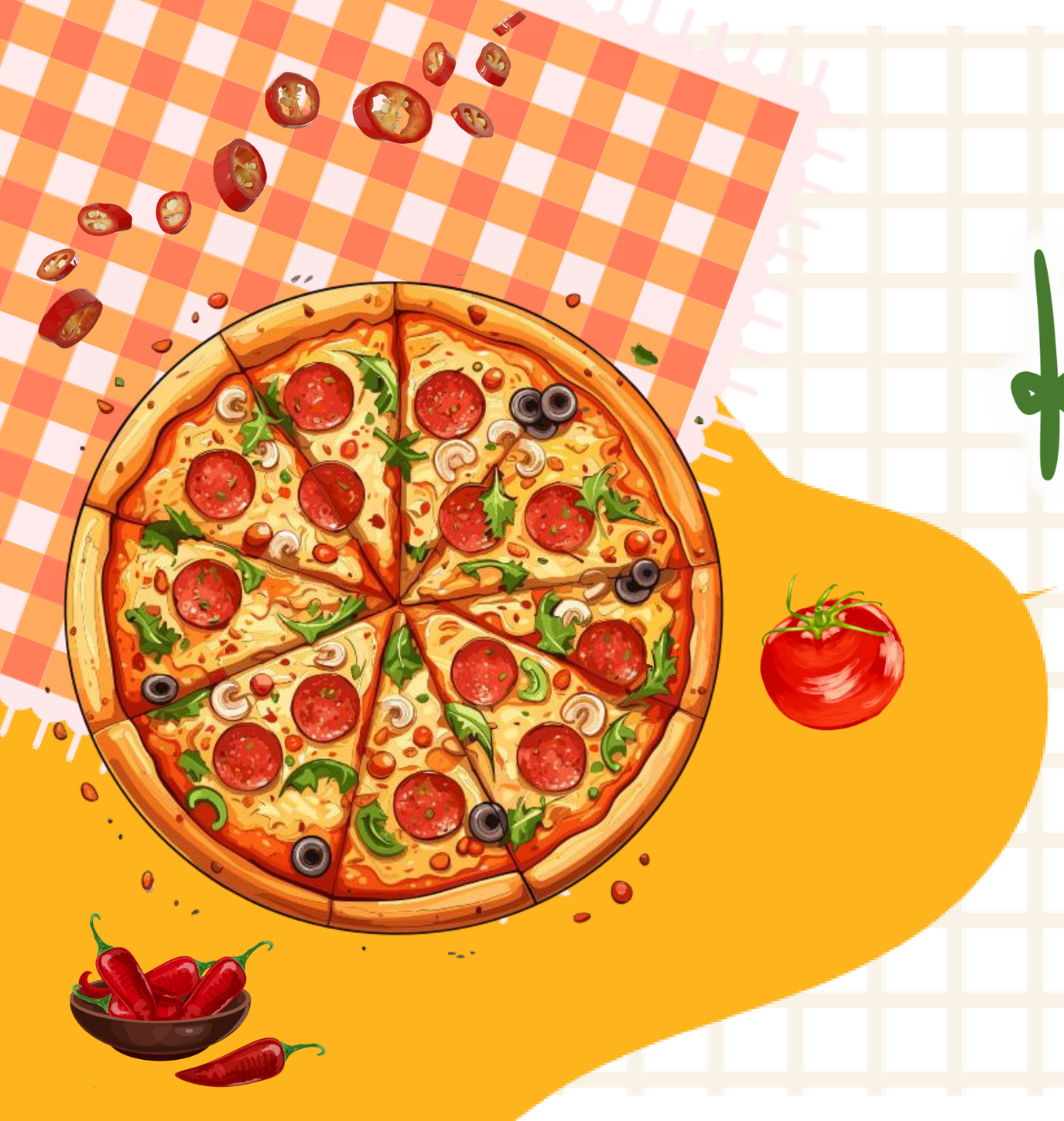

KHÁM PHÁ

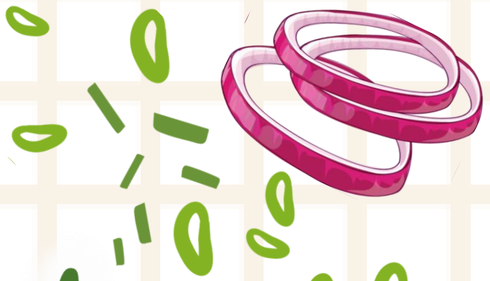

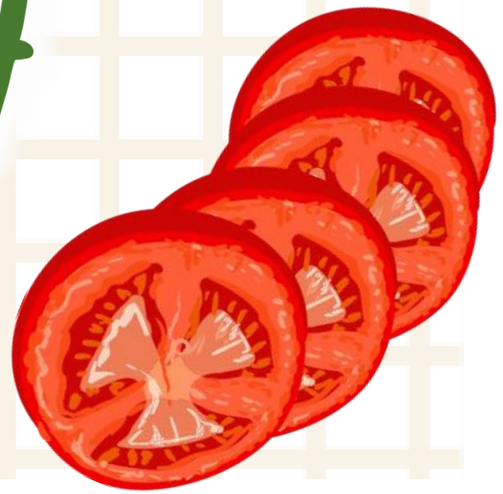

TỚ CÓ $\frac{7}{8}$ CÁI BÁNH. TỚ ĐÃ ĂN $\frac{2}{8}$ CÁI BÁNH.
HỎI TỚ CÒN LẠI MẤY PHẦN CỦA CÁI BÁNH?

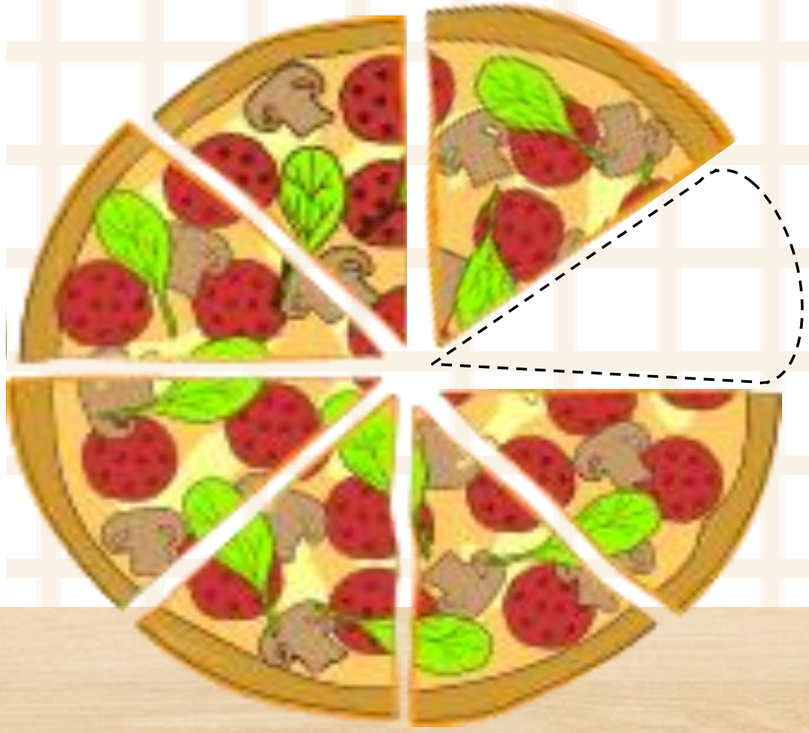

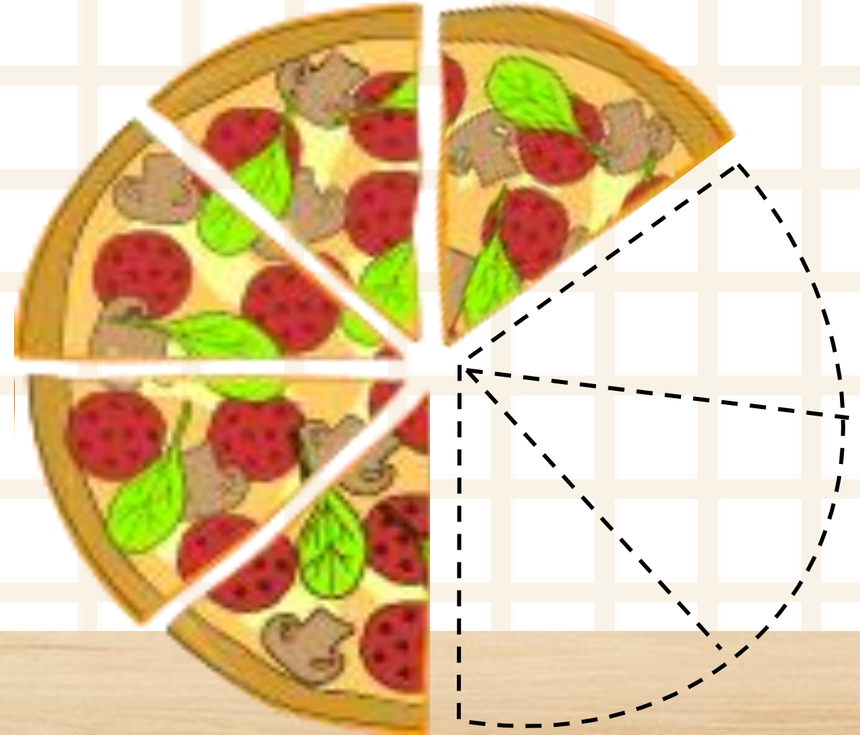

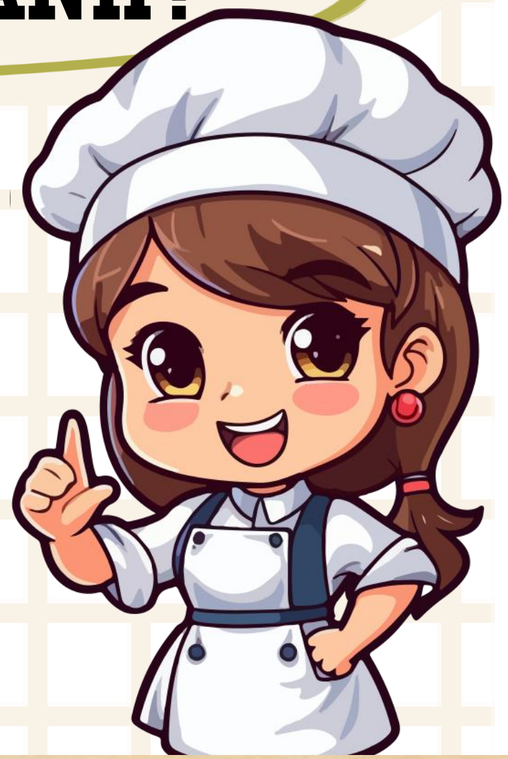

$$\frac{7}{8} - \frac{2}{8} = ?$$

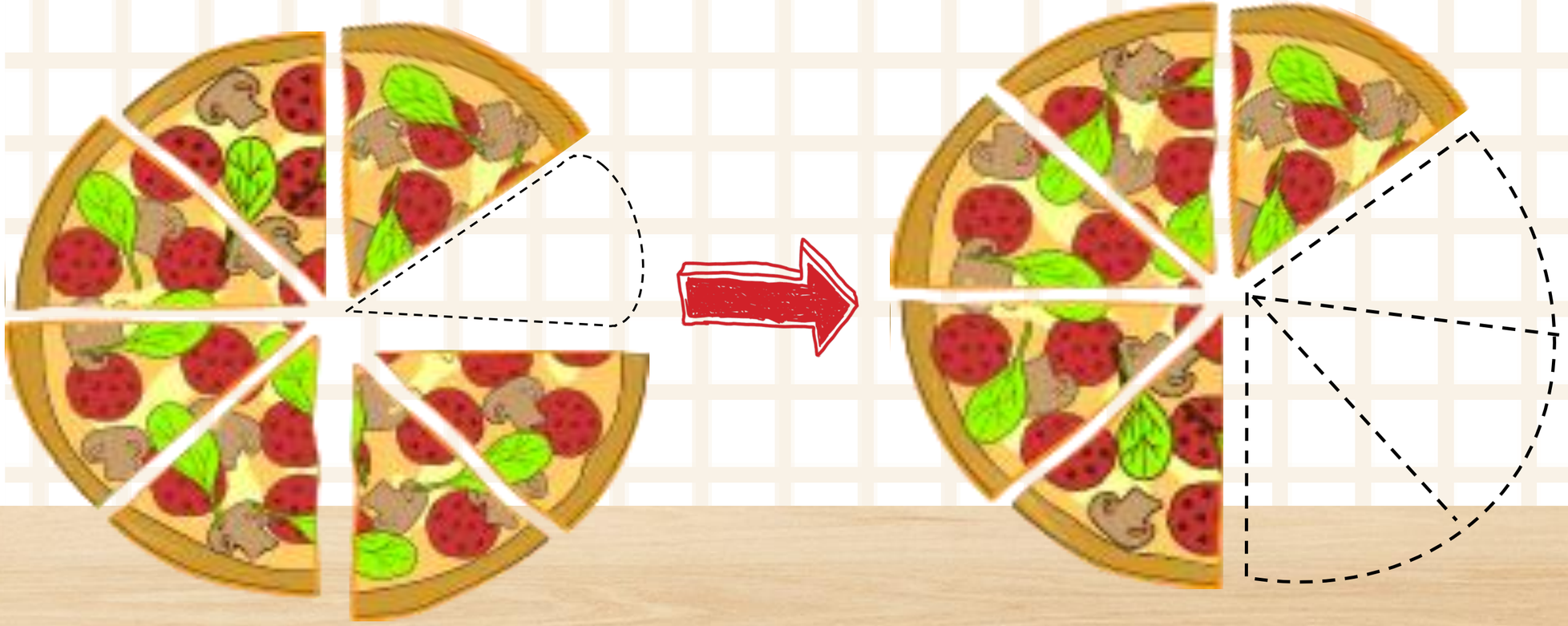

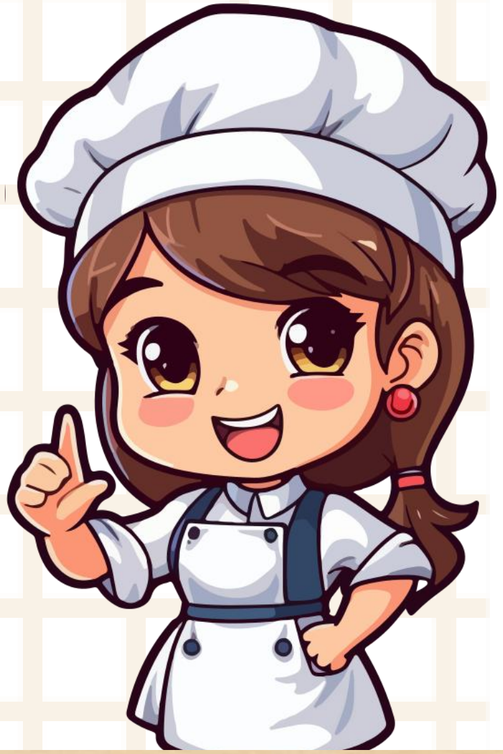

$$\frac{7}{8} - \frac{2}{8} = \frac{7-2}{8} = \frac{5}{8}$$

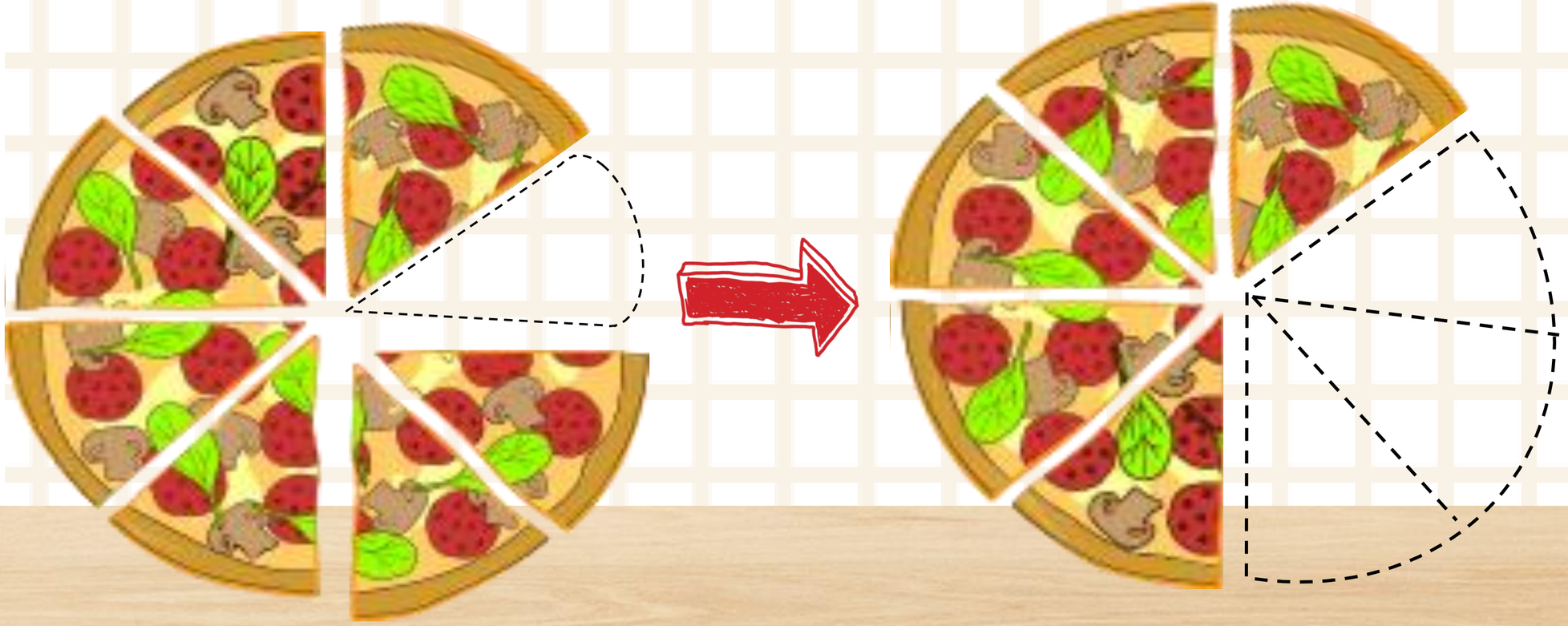

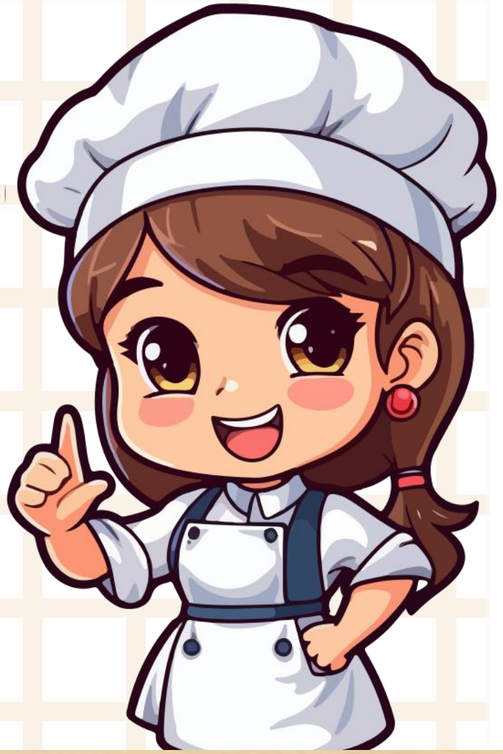

$$\frac{7}{8} - \frac{2}{8} = \frac{7-2}{8} = \frac{5}{8}$$

MUỐN TRỪ HAI PHÂN SỐ CÙNG MẪU SỐ TA LÀM NHƯ THẾ NÀO?

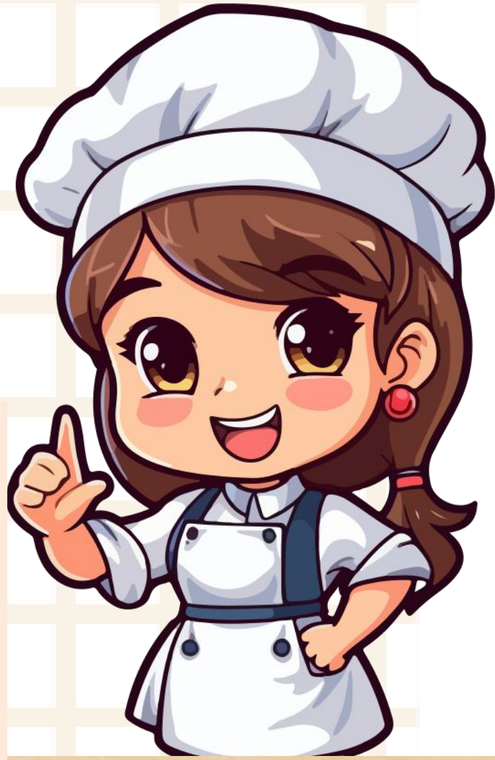

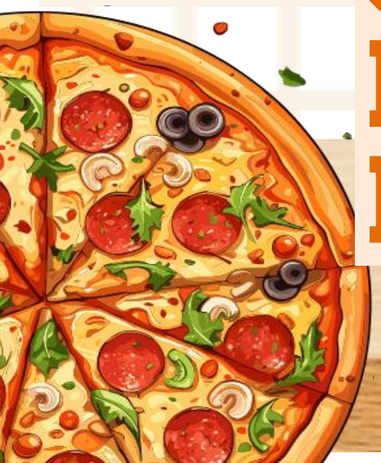

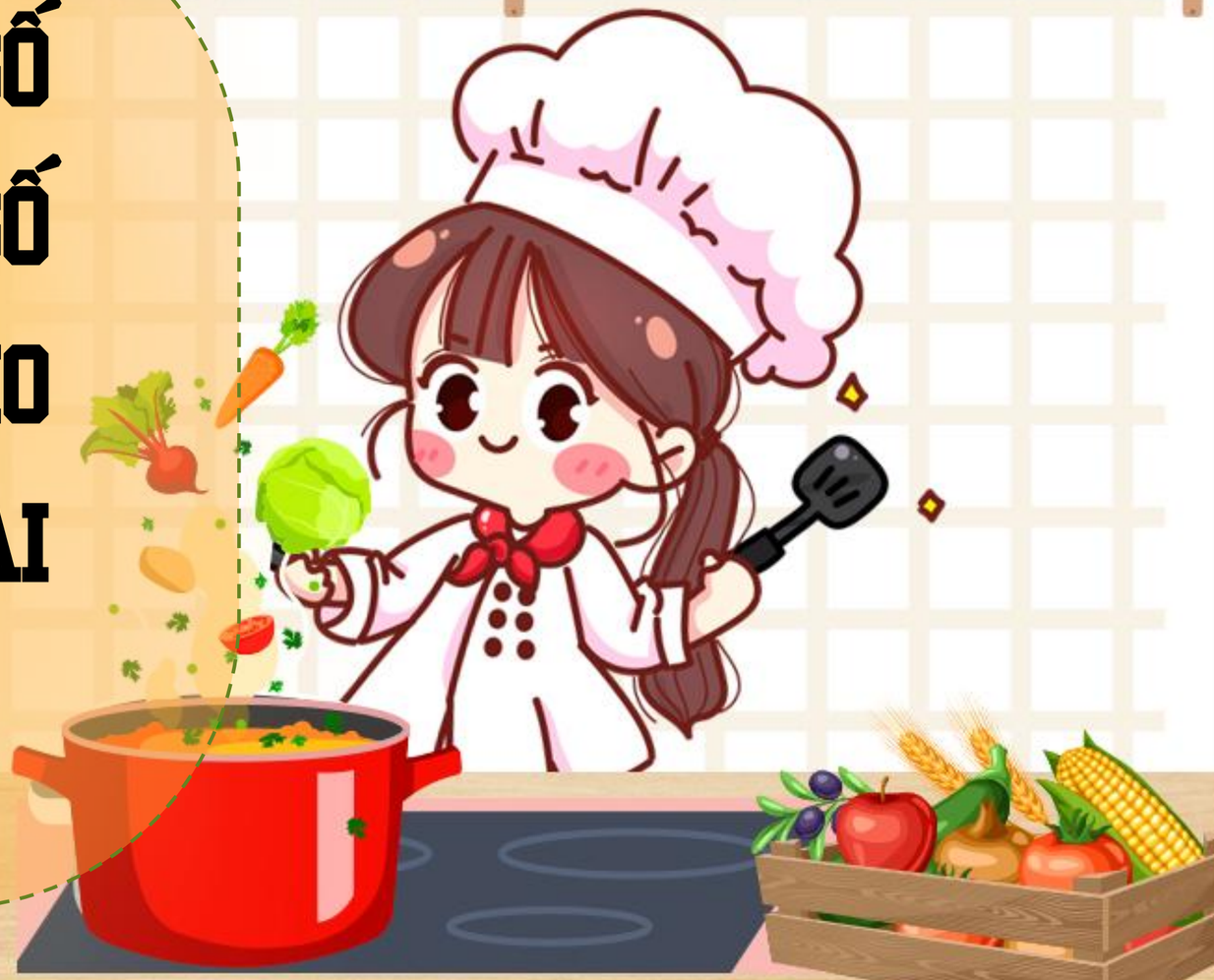

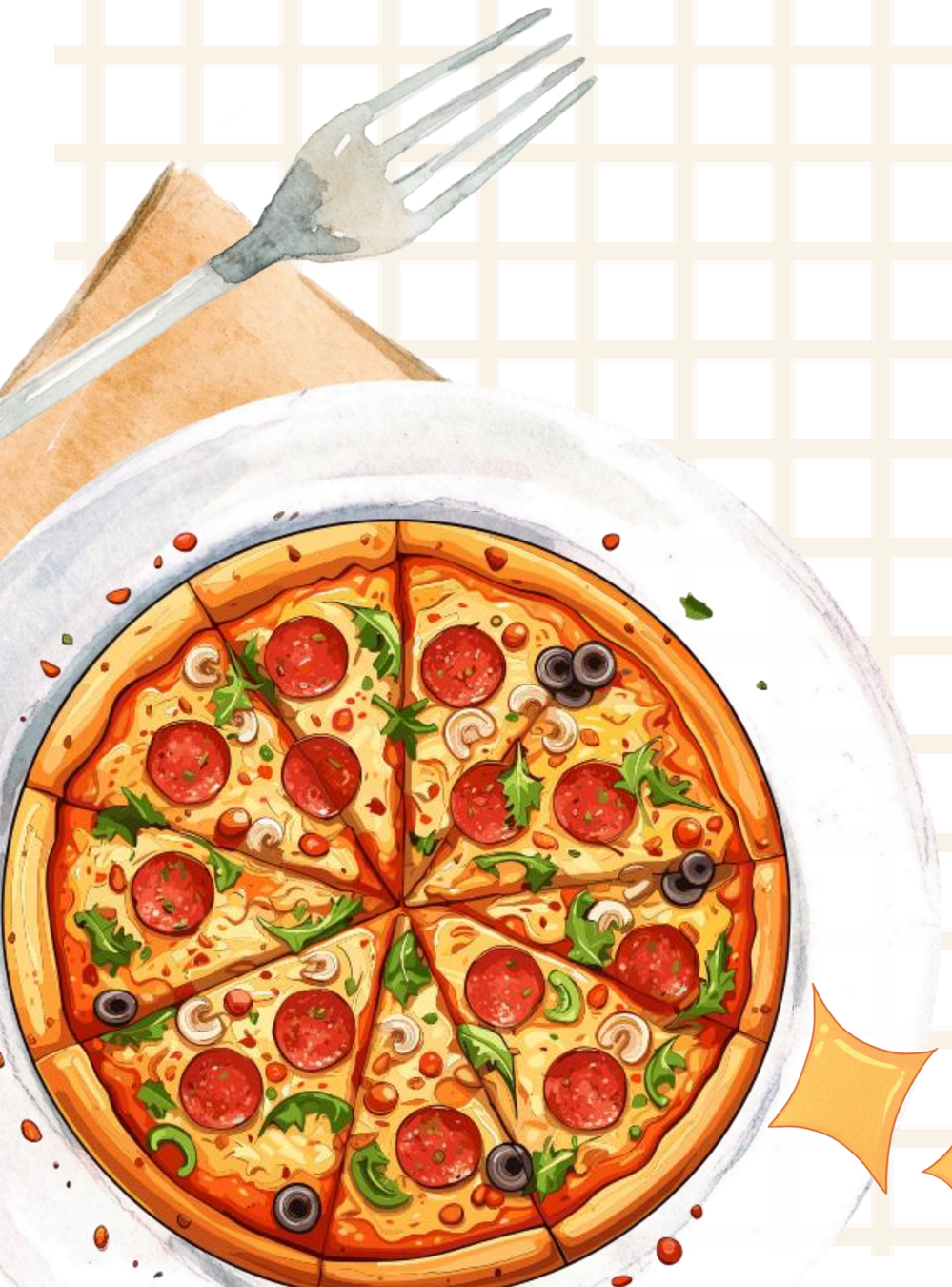

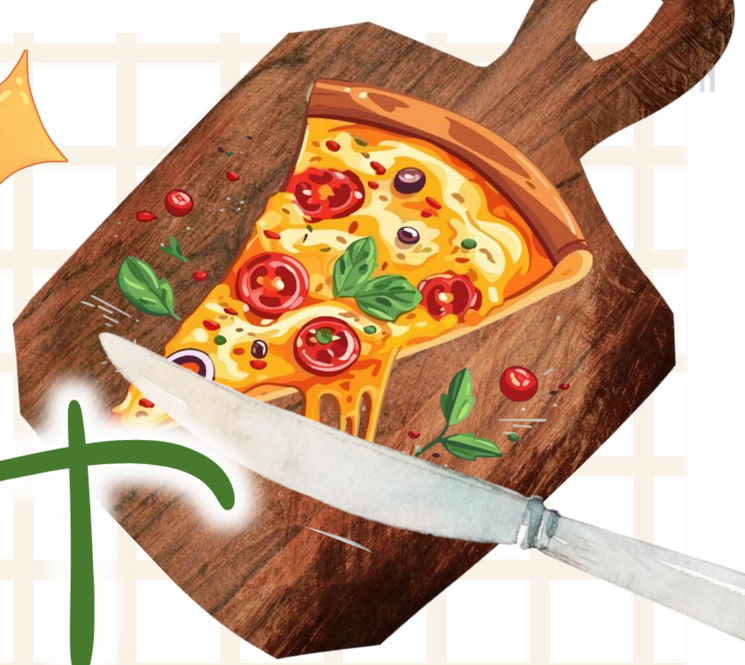

MUỐN TRỪ HAI PHÂN SỐ CÙNG MẪU SỐ, TA TRỪ TỬ SỐ CỦA PHÂN SỐ THỨ NHẤT CHO TỬ SỐ CỦA PHÂN SỐ THỨ HAI VÀ GIỮ NGUYÊN MẪU SỐ.

MUỐN TRỪ HAI PHÂN SỐ CÙNG MẪU SỐ, TA TRỪ TỬ SỐ CỦA PHÂN SỐ THỨ NHẤT CHO TỬ SỐ CỦA PHÂN SỐ THỨ HAI VÀ GIỮ NGUYÊN MẪU SỐ.

HOẠT ĐỘNG

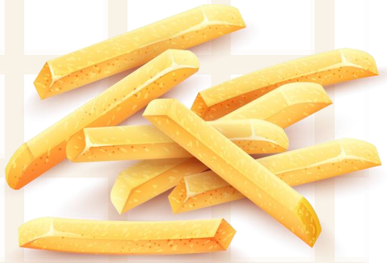

1. TÍNH:

$$\frac{10}{4} - \frac{5}{4}$$

$$\frac{9}{11} - \frac{3}{11}$$

$$\frac{22}{15} - \frac{8}{15}$$

1.

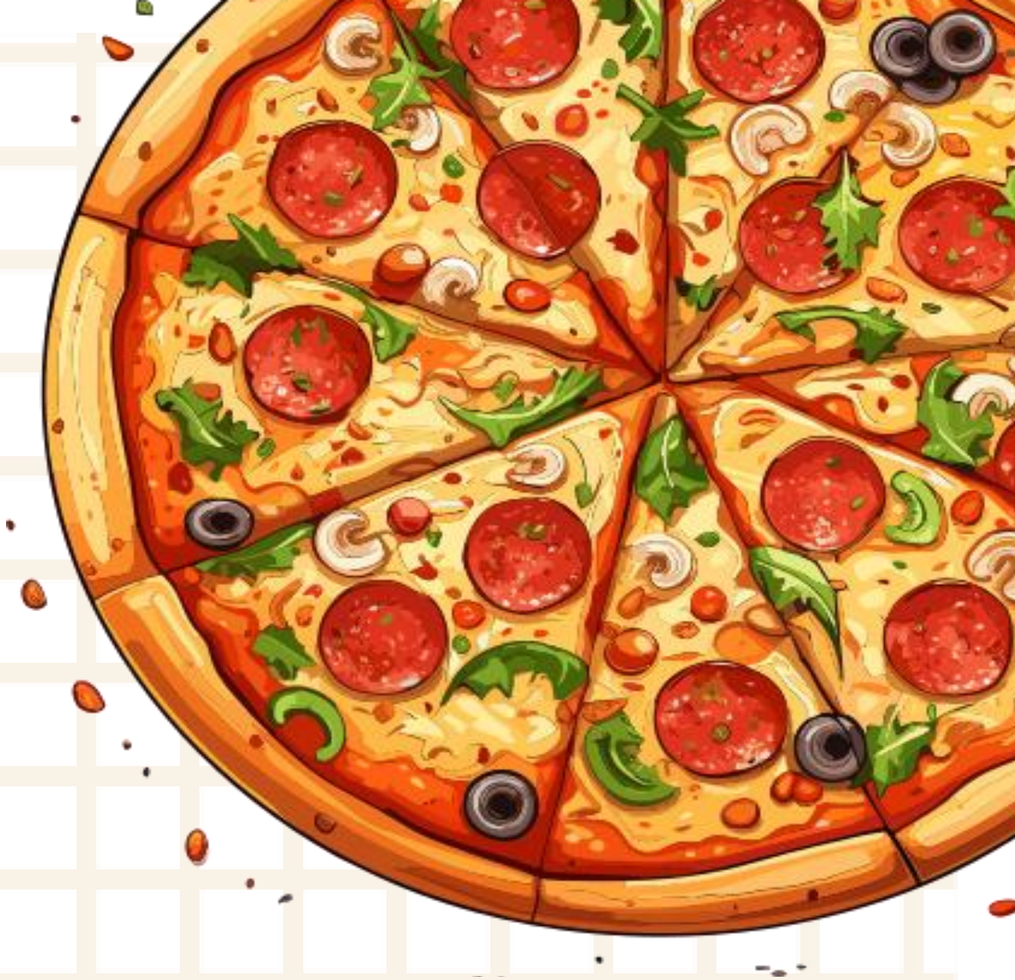

TÍNH:

$$\frac{9}{11} - \frac{3}{11} = \frac{9-3}{11} = \frac{6}{11}$$

$$\frac{10}{4} - \frac{5}{4} = \frac{10-5}{4} = \frac{5}{4}$$

$$\frac{22}{15} - \frac{8}{15} = \frac{22-8}{15} = \frac{14}{15}$$

2. VIẾT PHÉP TÍNH THÍCH HỢP VỚI MỖI HÌNH (THEO MẪU):

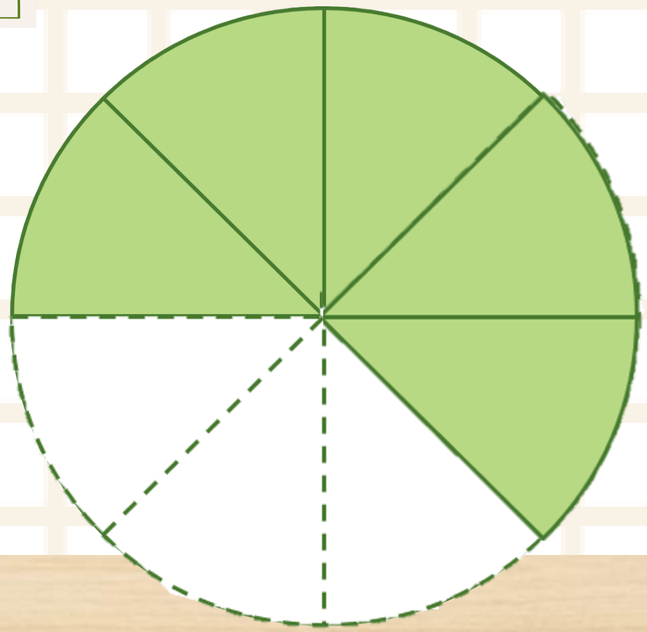

MẪU:

$$\frac{5}{8} - \frac{2}{8} = \frac{3}{8}$$

2. VIẾT PHÉP TÍNH THÍCH HỢP VỚI MỖI HÌNH (THEO MẪU):

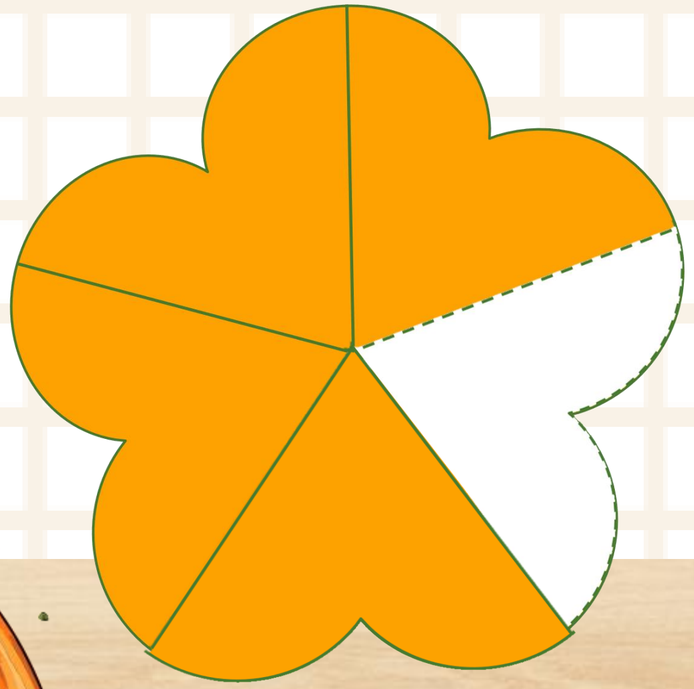

$$\frac{4}{5} - \frac{1}{5} = \frac{3}{5}$$

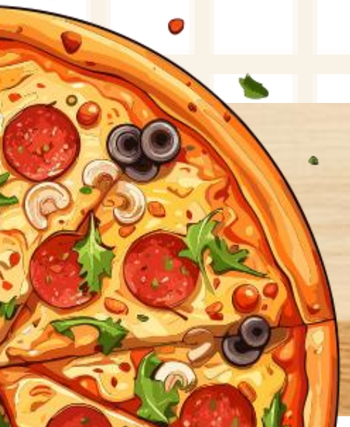

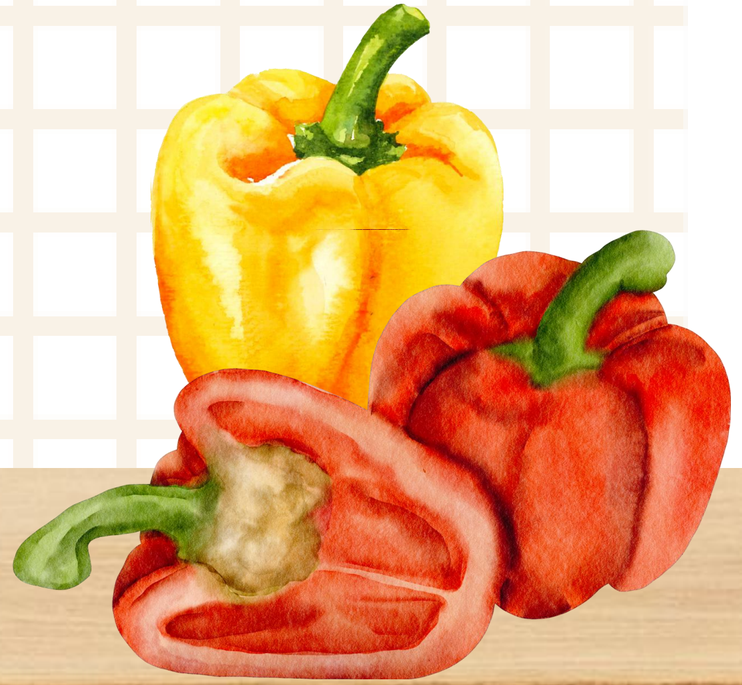

2.

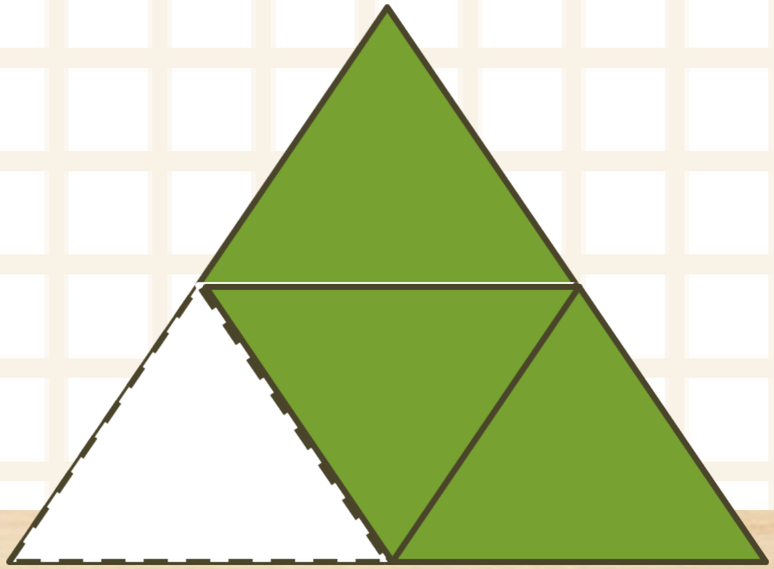

VIẾT PHÉP TÍNH THÍCH HỢP VỚI MỖI HÌNH (THEO MẪU):

$$\frac{3}{4} - \frac{2}{4} = \frac{1}{4}$$

2.

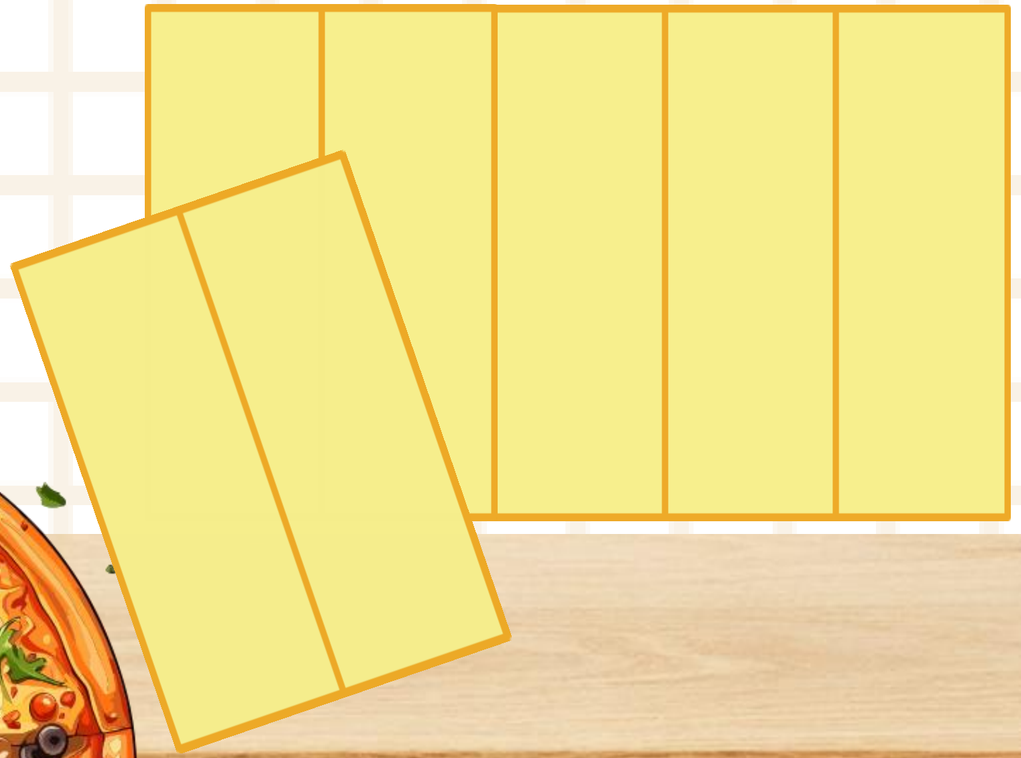

VIẾT PHÉP TÍNH THÍCH HỢP VỚI MỖI HÌNH (THEO MẪU):

$$\frac{5}{5} - \frac{2}{5} = \frac{3}{5}$$

VẬN DỤNG

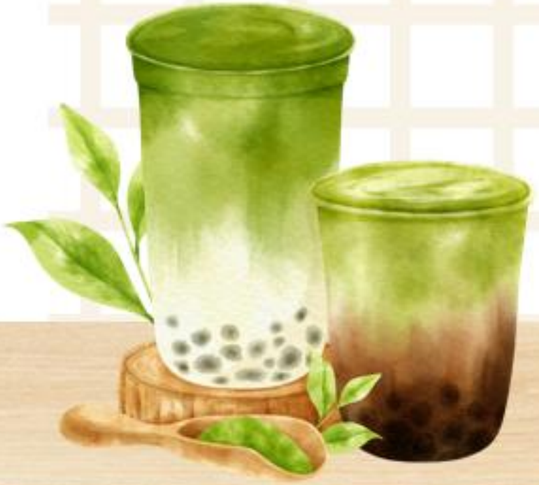

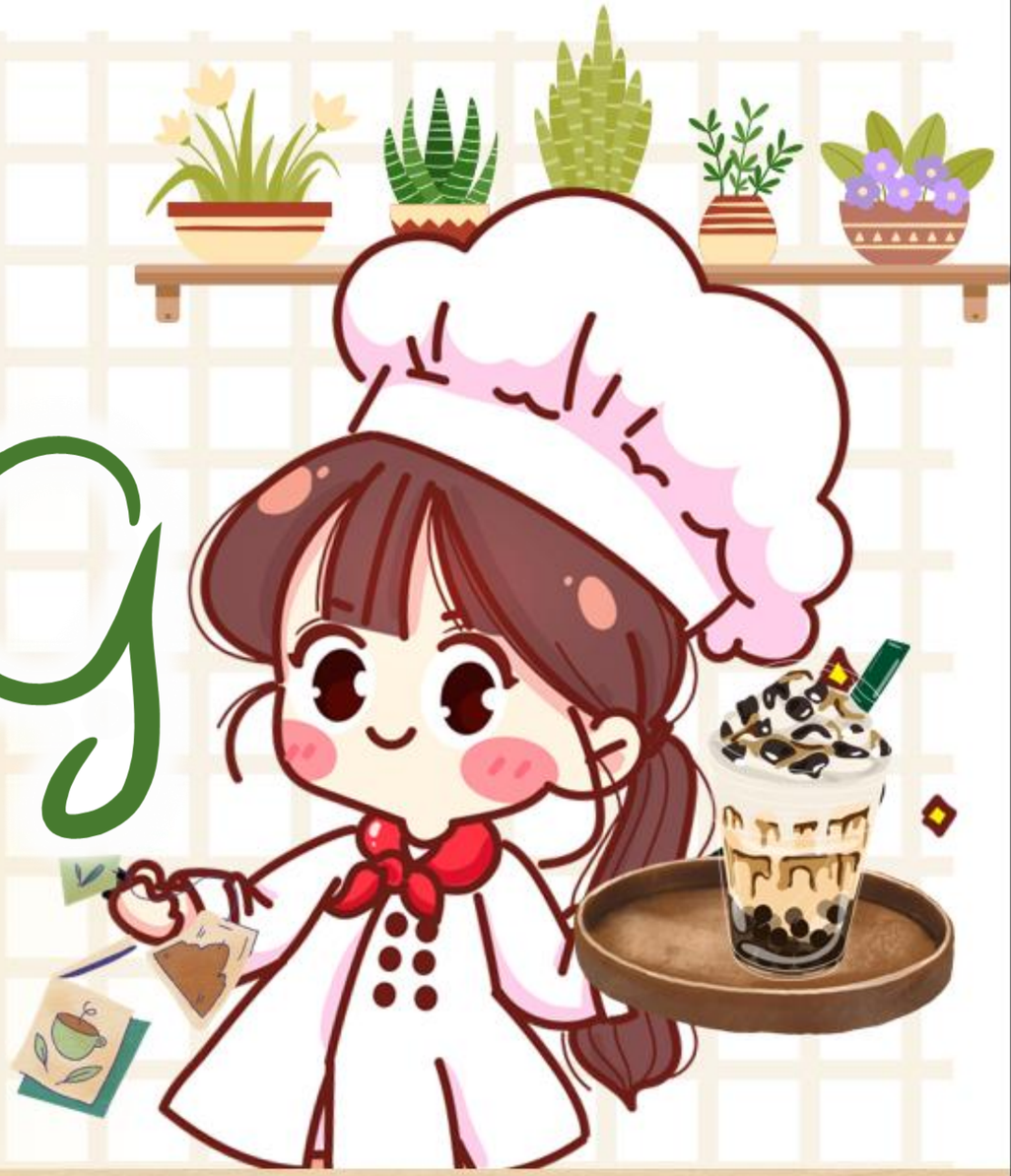

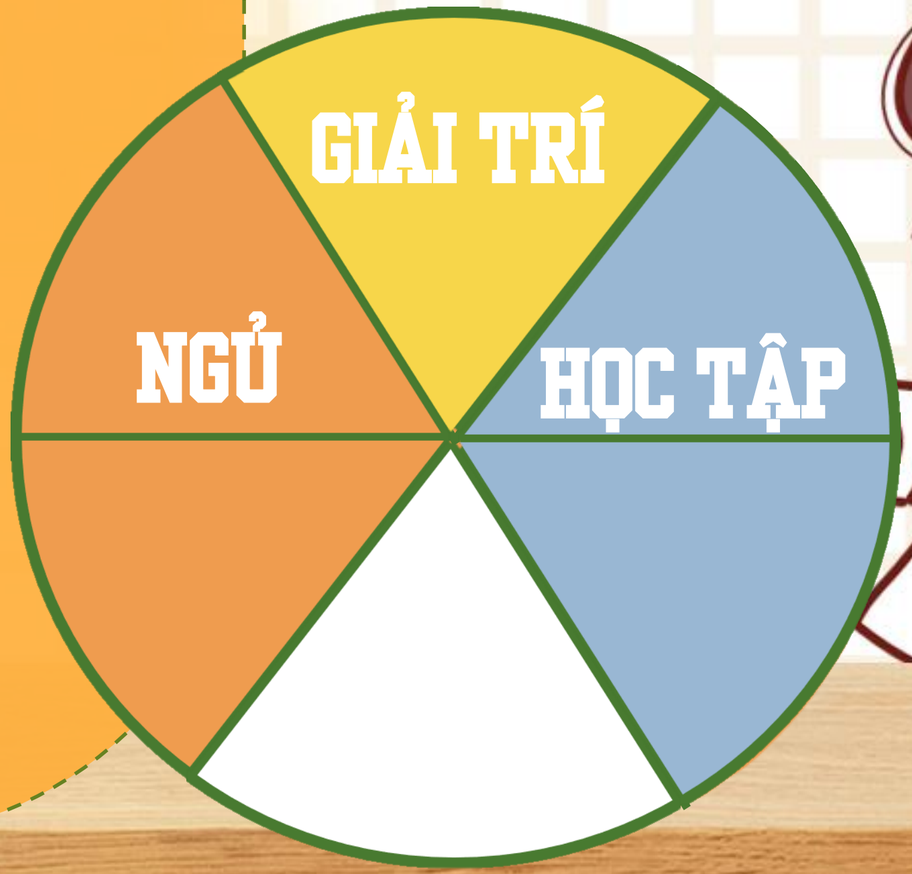

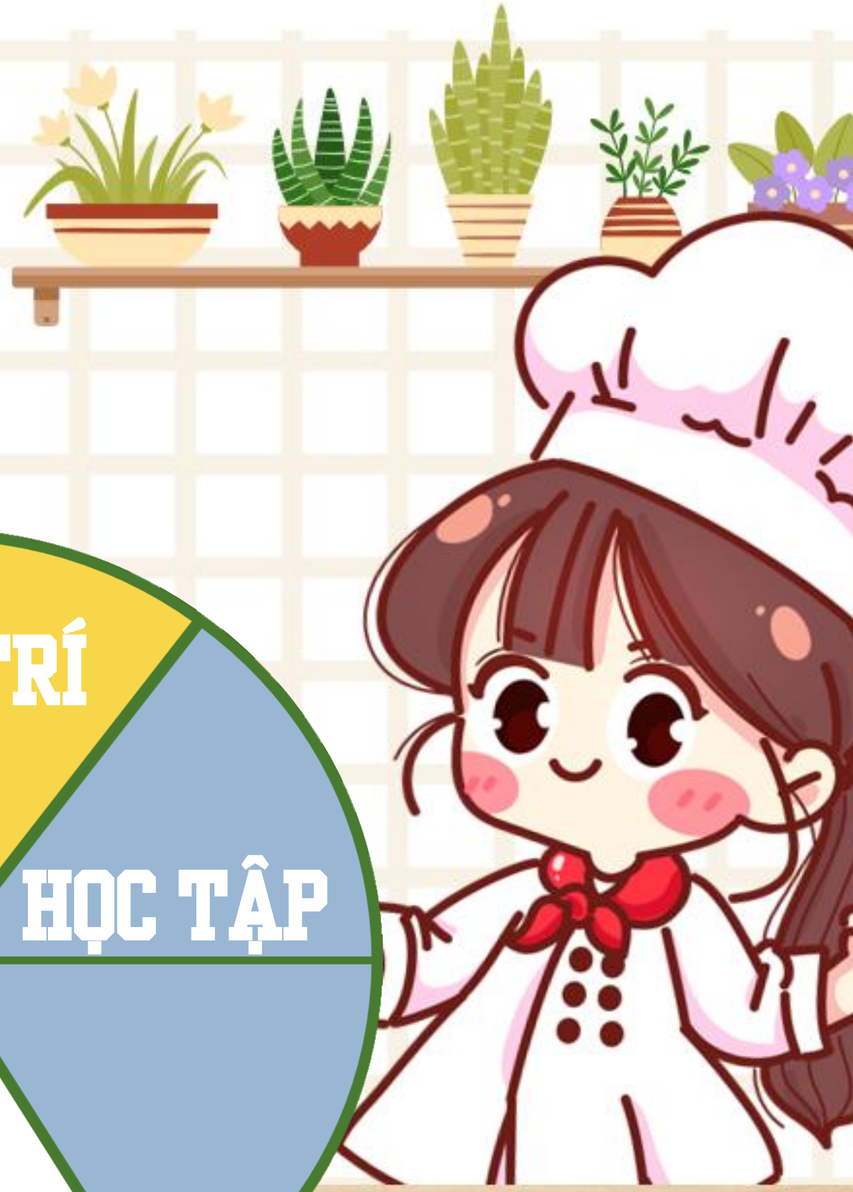

BẠN HOA DÀNH KHOẢNG THỜI GIAN MỘT NGÀY CHO VIỆC HỌC, GIẢI TRÍ, ĐI NGỦ VÀ GIÚP BỐ MẸ LÀM VIỆC NHÀ. EM HÃY VIẾT PHÉP TÍNH ĐỂ TÍNH ĐƯỢC SỐ PHẦN THỜI GIAN HOA ĐÃ GIÚP BỐ MẸ LÀM VIỆC NHÀ.

THỜI GIAN HOA GIÚP BỐ MẸ LÀM VIỆC NHÀ LÀ:

$$\frac{6}{6} - \frac{2}{6} - \frac{1}{6} - \frac{2}{6} = \frac{1}{6}$$

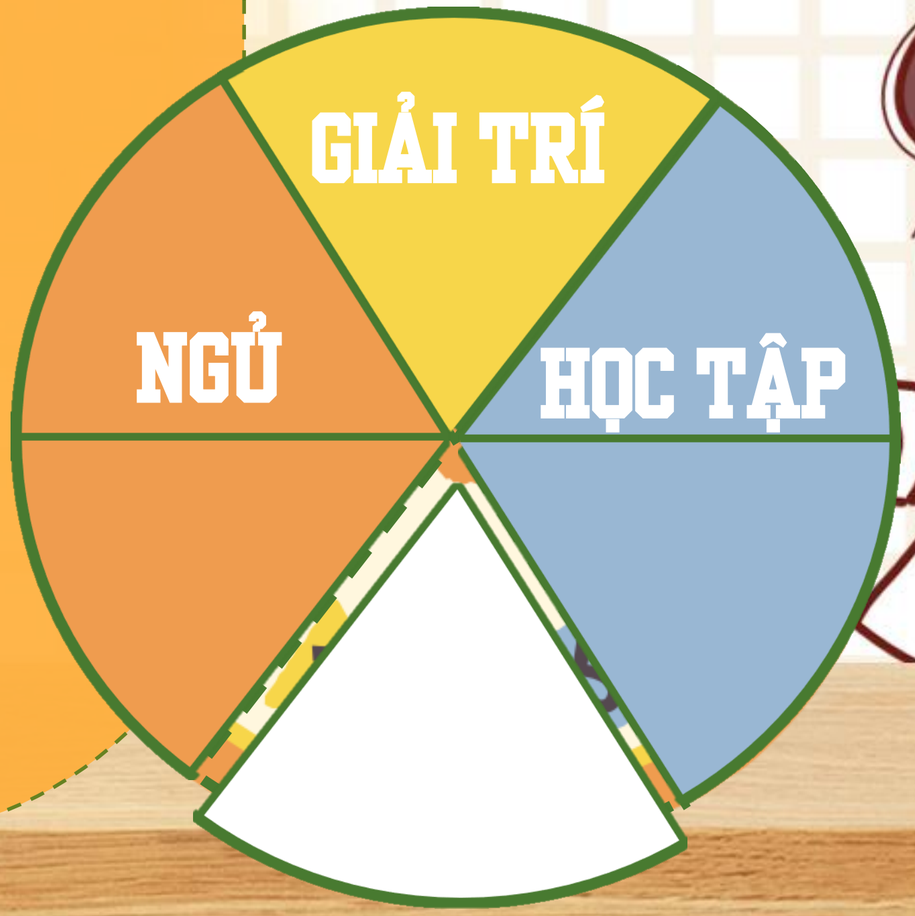

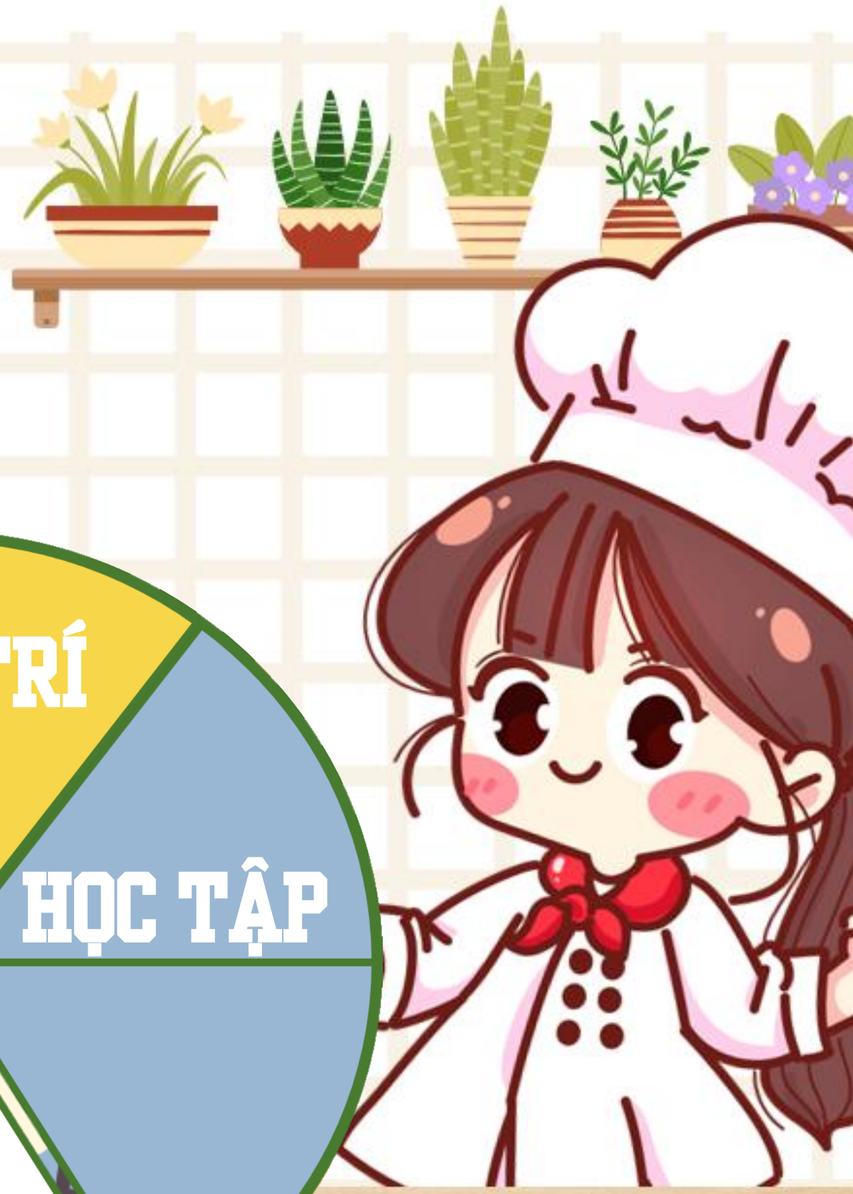

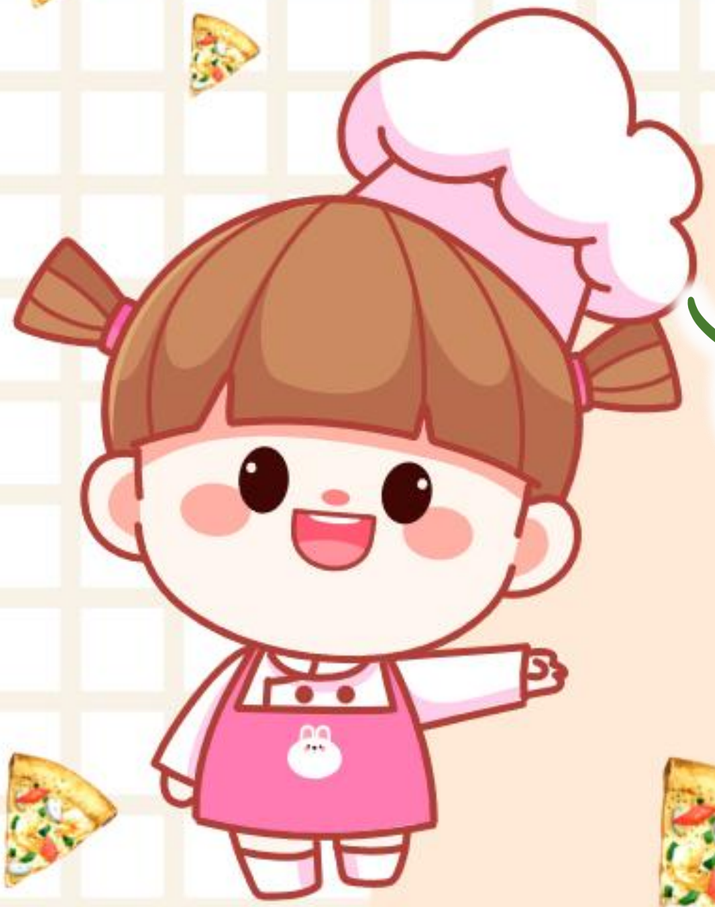

CHÚC CÁC EM HỌC TỐT

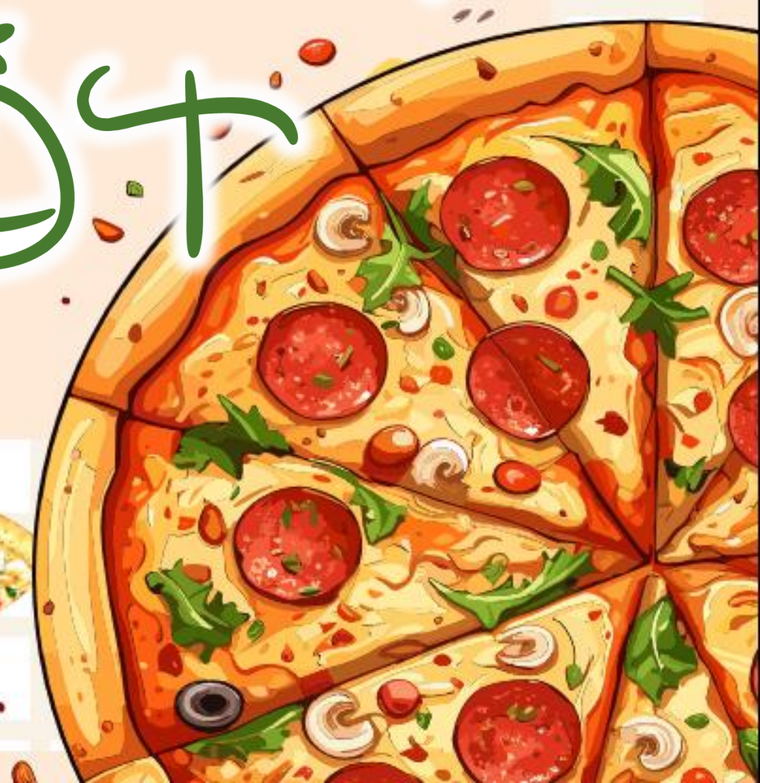

MĂNG NON - TÀI LIỆU TIỂU HỌC

Chuyên

SOẠN BÀI GIẢNG ĐIỆN TỬ

LỚP 2, 3, 4

BỘ KẾT NỐI TRI THỨC VÀ CHÂN TRỜI SÁNG TẠO

Soạn bài giảng yêu cầu, dự giờ, thao giảng dựa theo chương trình GDPT 2018

Mời truy cập:

Facebook: MĂNG NON - TÀI LIỆU TIỂU HỌC

Zalo: 0382348780 - 0984848929

Quét mã QR: