# KHỞI ĐỘNG

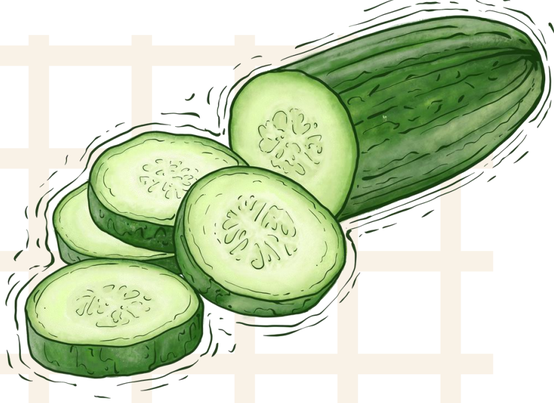

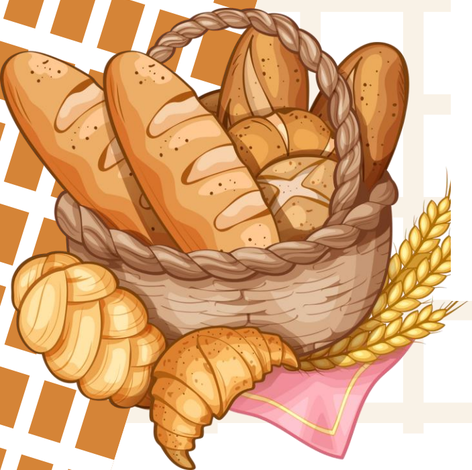

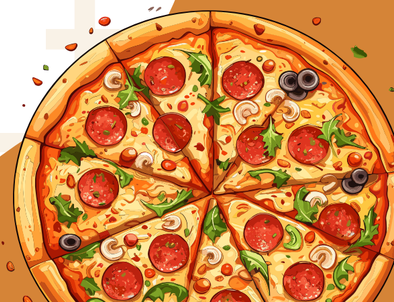

**Tính:**

$$\frac{5}{18} + \frac{7}{6} = \frac{5}{18} + \frac{21}{18} = \frac{5 + 21}{18} = \frac{26}{18}$$

Muốn cộng hai phân số khác mẫu số, ta quy đồng mẫu số hai phân số rồi cộng hai phân số đó.

# TOÁN 4

KẾT NỐI TRI THỨC
VỚI CUỘC SỐNG

# PHÉPTRỪ HAI PHÂN SỐ CÙNG MẪU SỐ

Trang 80

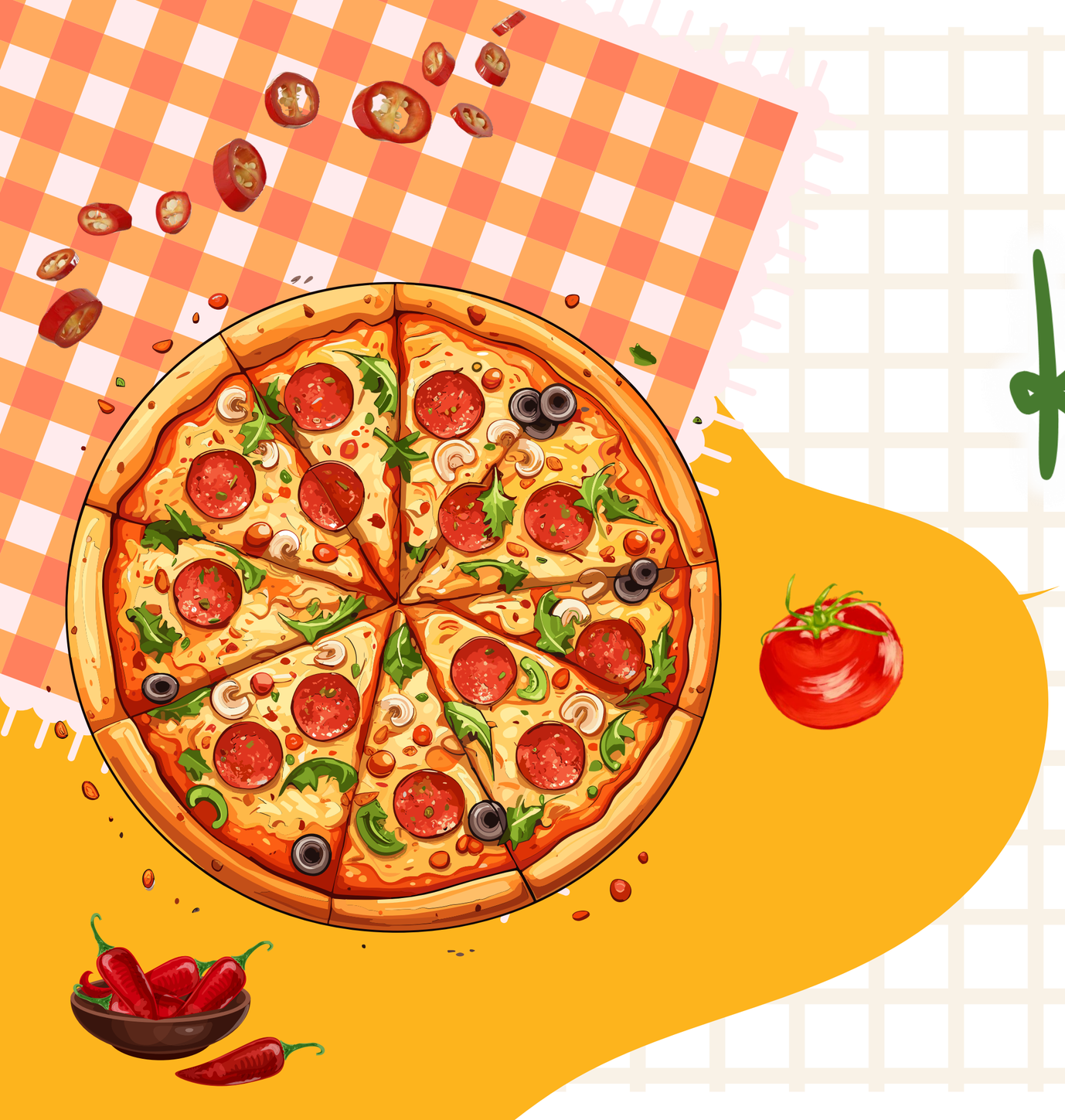

# KHÁM PHÁ

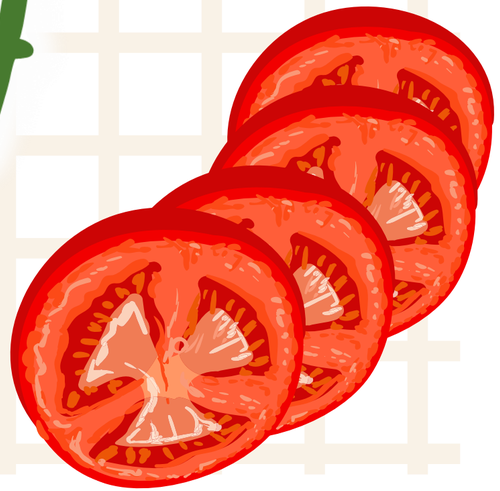

Tớ có $\frac{7}{8}$ cái bánh. Tớ đã ăn $\frac{2}{8}$ cái bánh.

Hỏi tớ còn lại mấy phần của cái bánh?

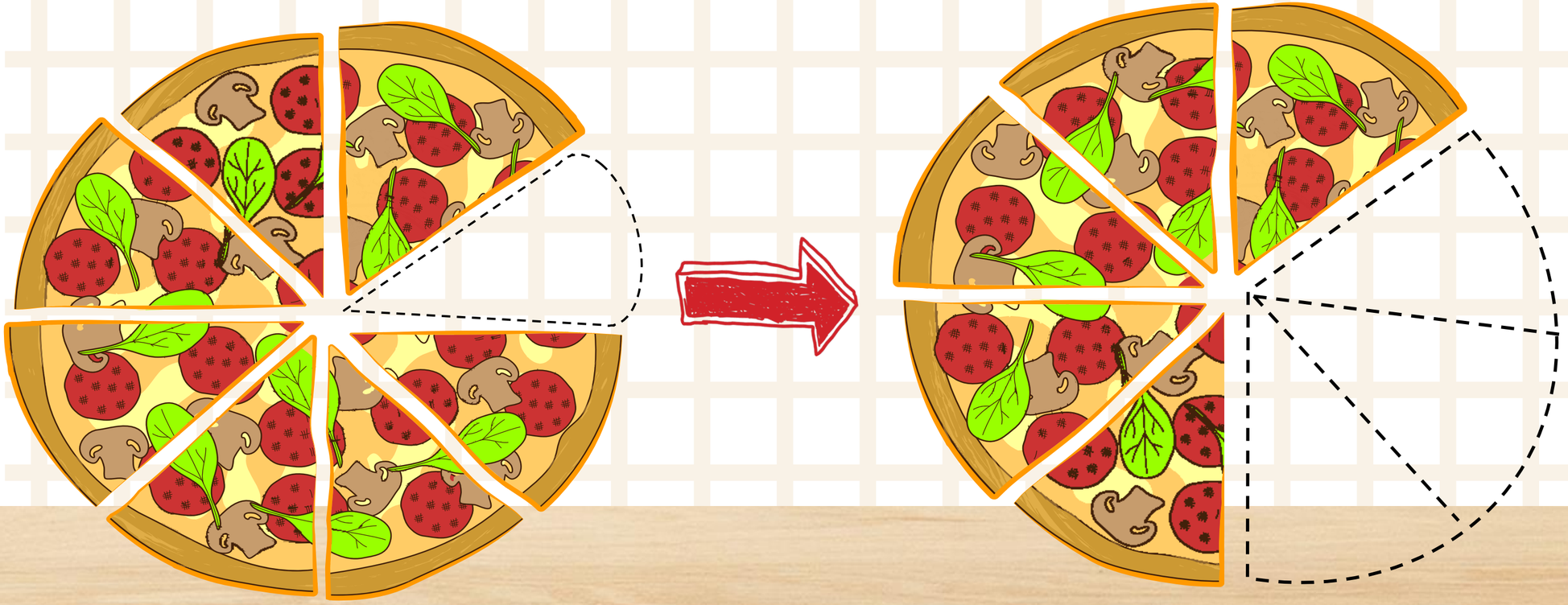

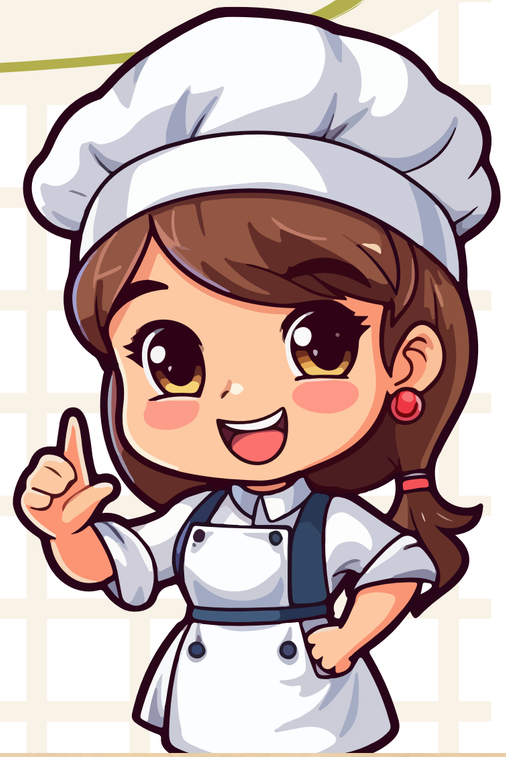

$$\frac{7}{8} - \frac{2}{8} = ?$$

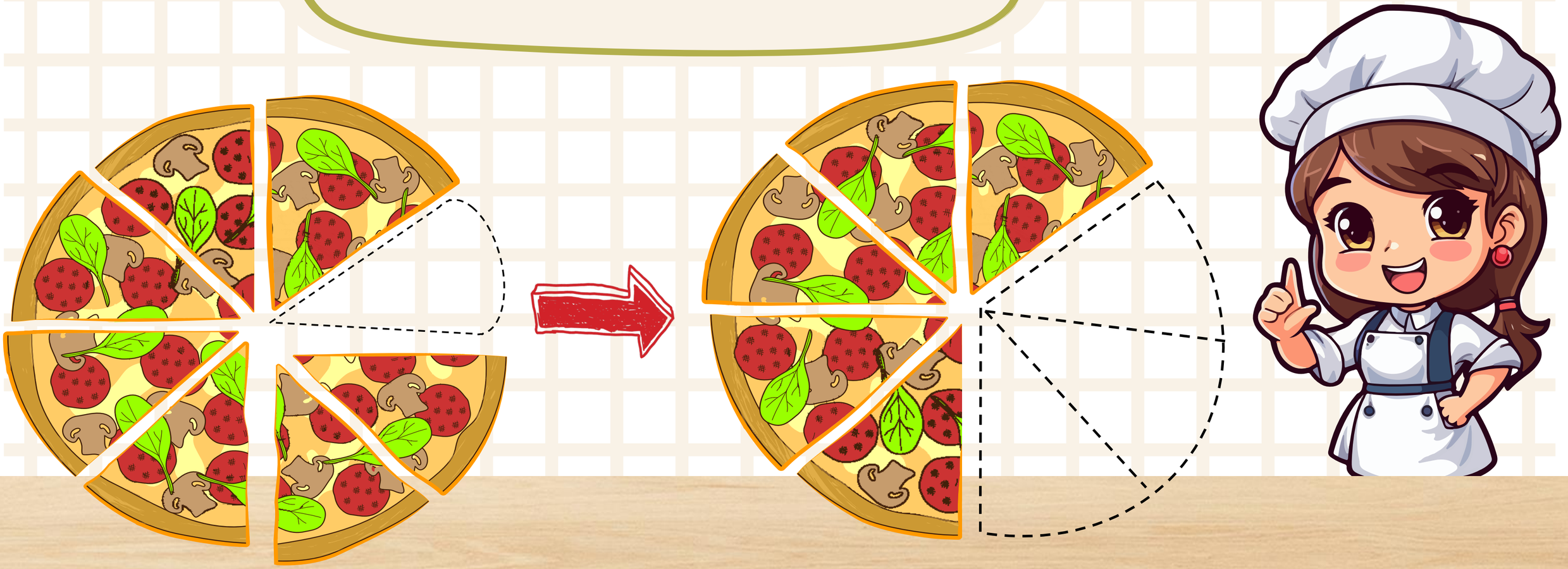

$$\frac{7}{8} - \frac{2}{8} = \frac{7-2}{8} = \frac{5}{8}$$

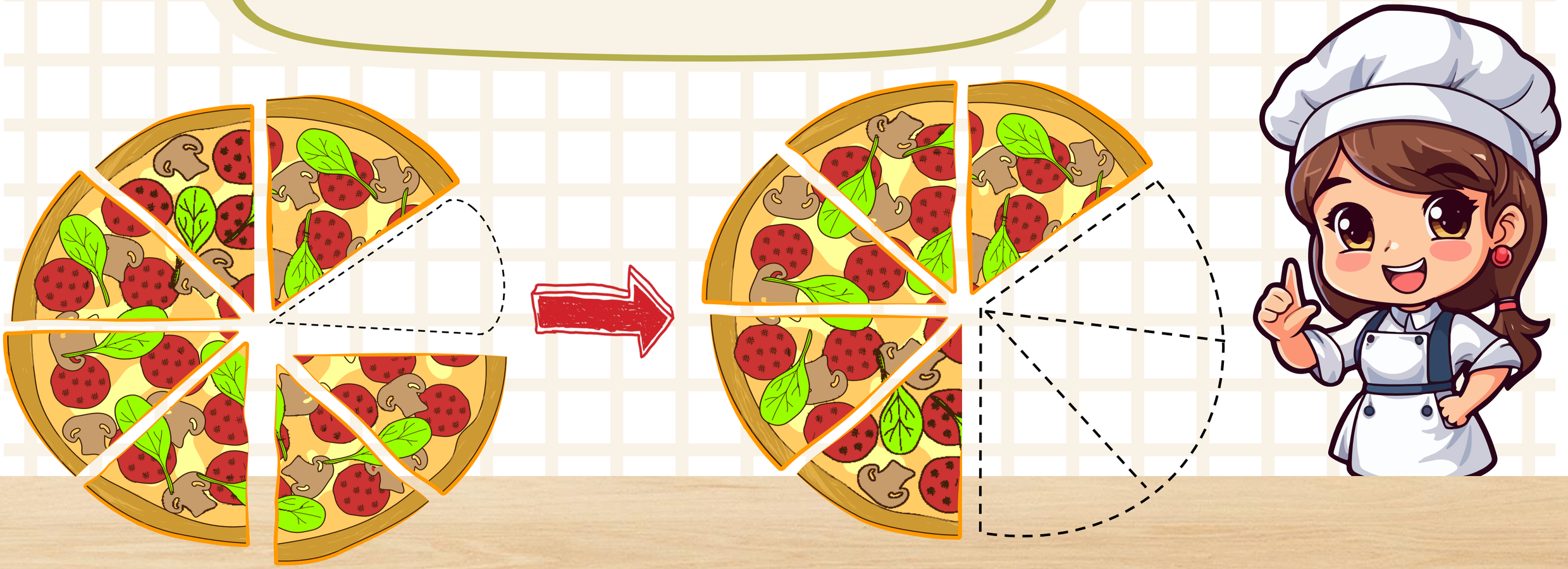

$$\frac{7}{8} - \frac{2}{8} = \frac{7-2}{8} = \frac{5}{8}$$

Muốn **trừ hai phân số cùng mẫu số** ta làm như thế nào?

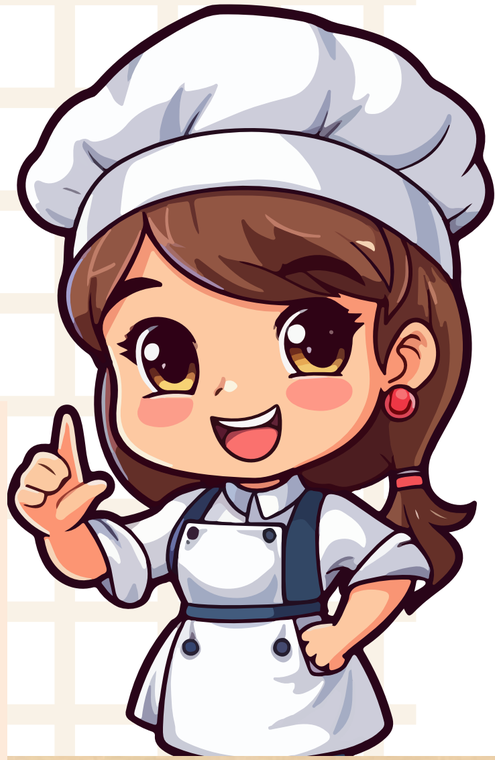

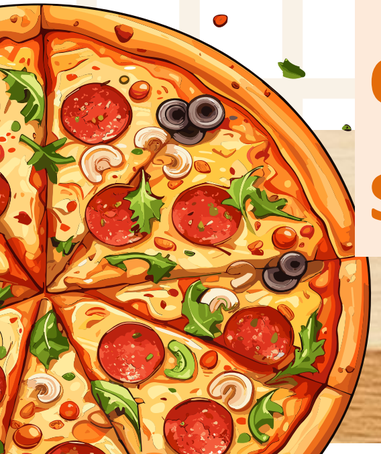

Muốn **trừ hai phân số cùng mẫu số,** ta **trừ tử số của phân số thứ nhất cho tử số của phân số thứ hai** và **giữ nguyên mẫu số.**

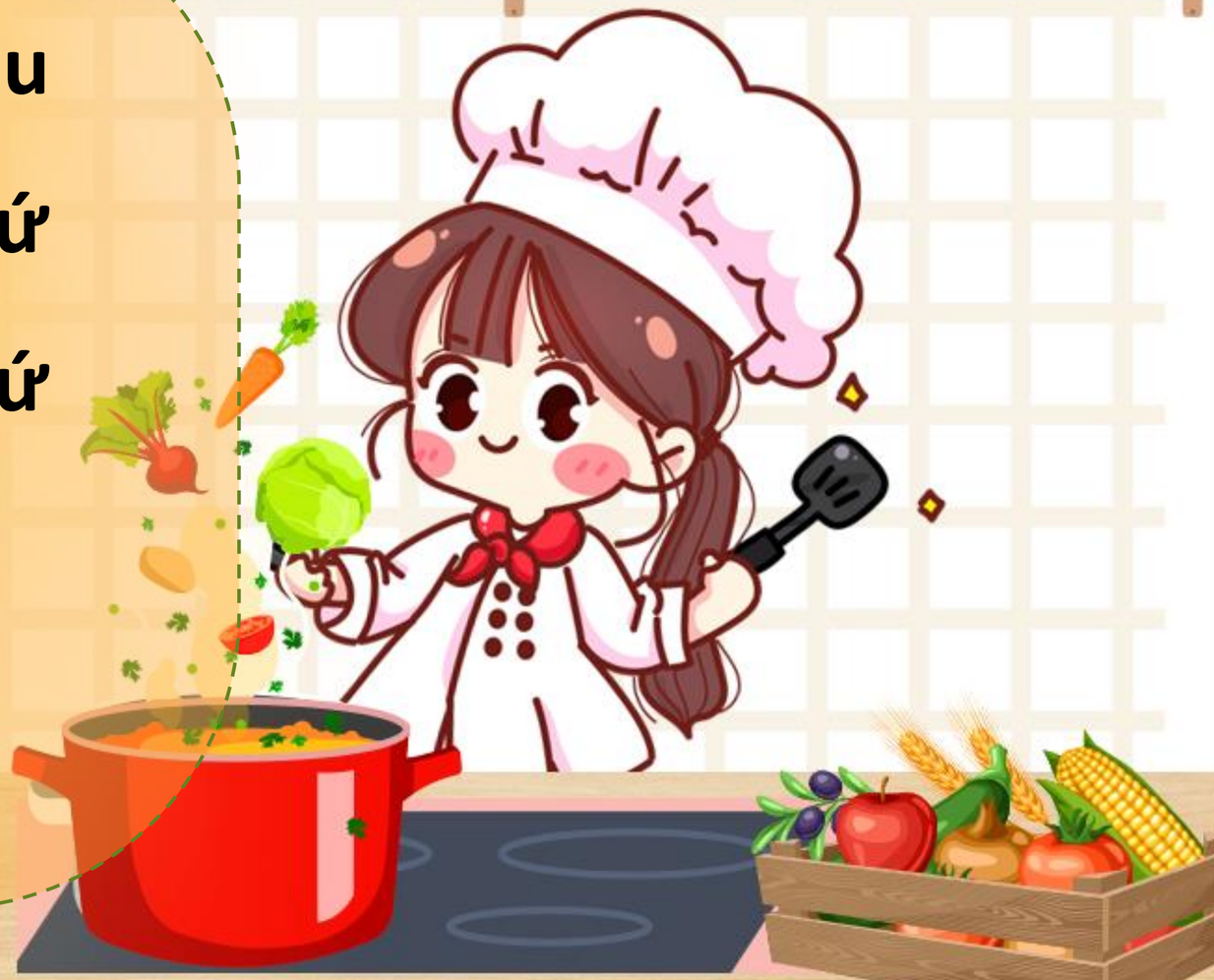

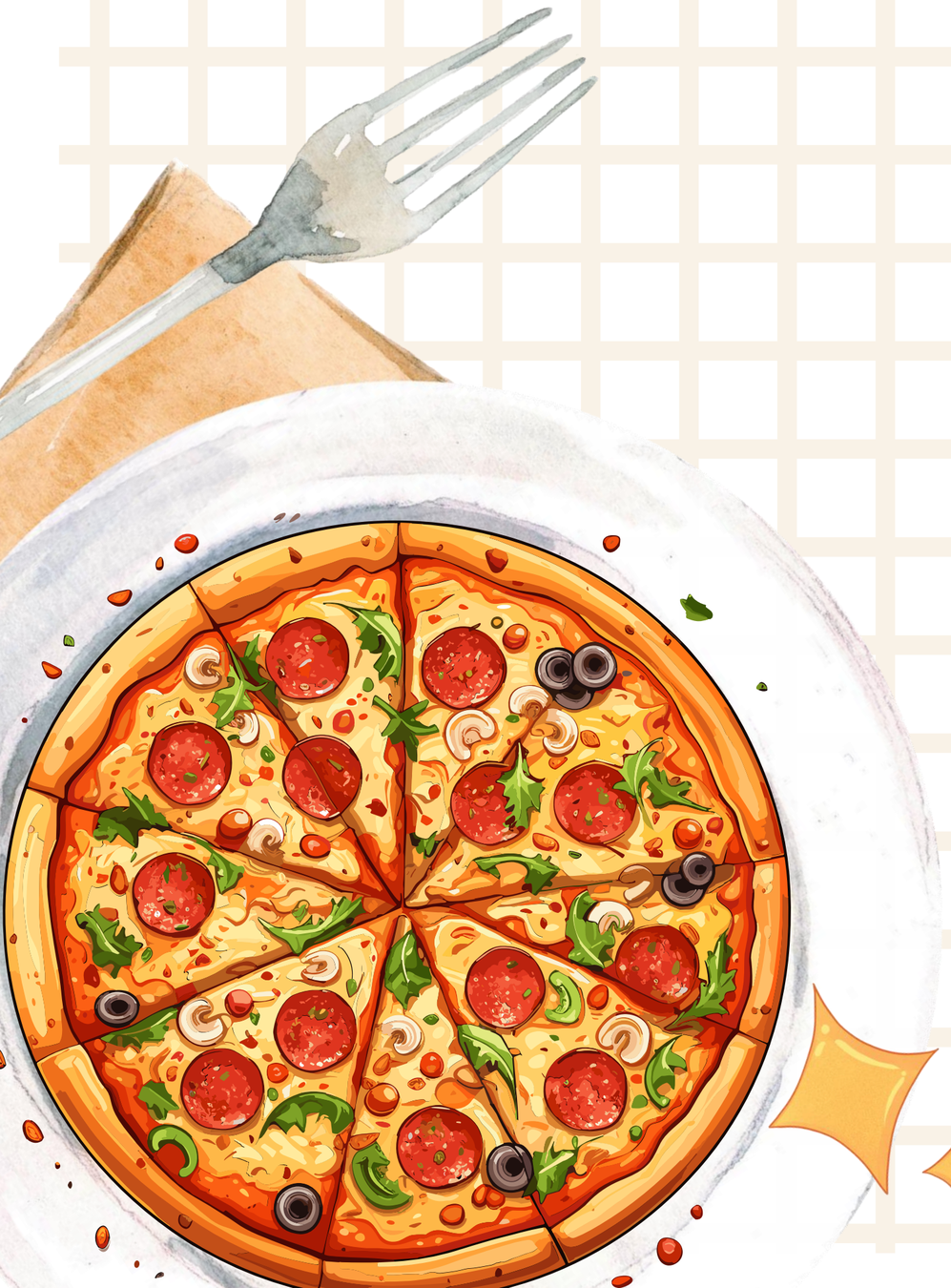

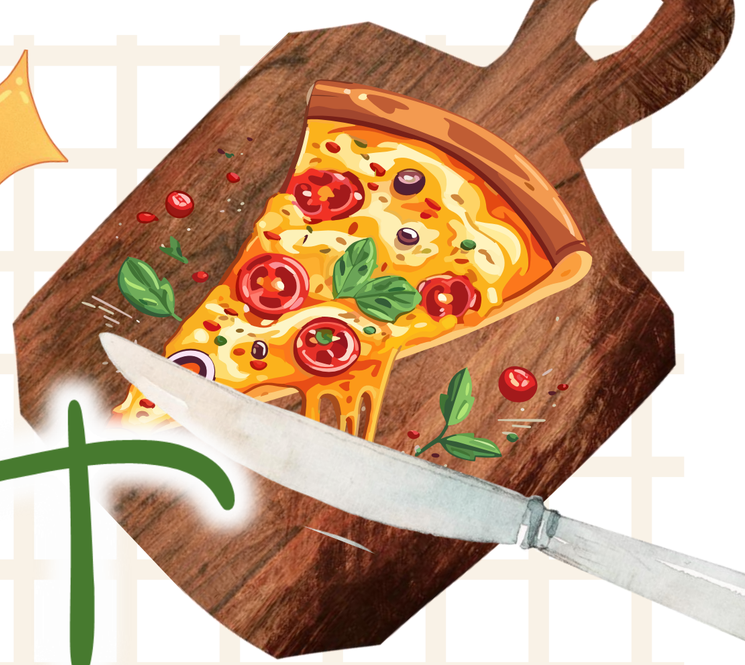

Muốn trừ hai phân số cùng mẫu số, ta trừ tử số của phân số thứ nhất cho tử số của phân số thứ hai và giữ nguyên mẫu số.

# HOẠT ĐỘNG

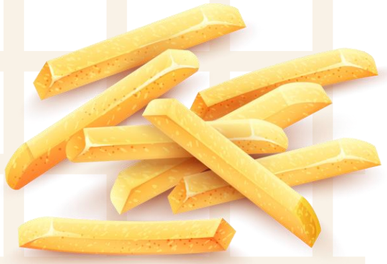

# 1. Tính:

$$\frac{10}{4} - \frac{5}{4}$$

$$\frac{9}{11} - \frac{3}{11}$$

$$\frac{22}{15} - \frac{8}{15}$$

# 1. Tính:

$$\frac{9}{11} - \frac{3}{11} = \frac{9-3}{11} = \frac{6}{11}$$

$$\frac{10}{4} - \frac{5}{4} = \frac{10-5}{4} = \frac{5}{4}$$

$$\frac{22}{15} - \frac{8}{15} = \frac{22-8}{15} = \frac{14}{15}$$

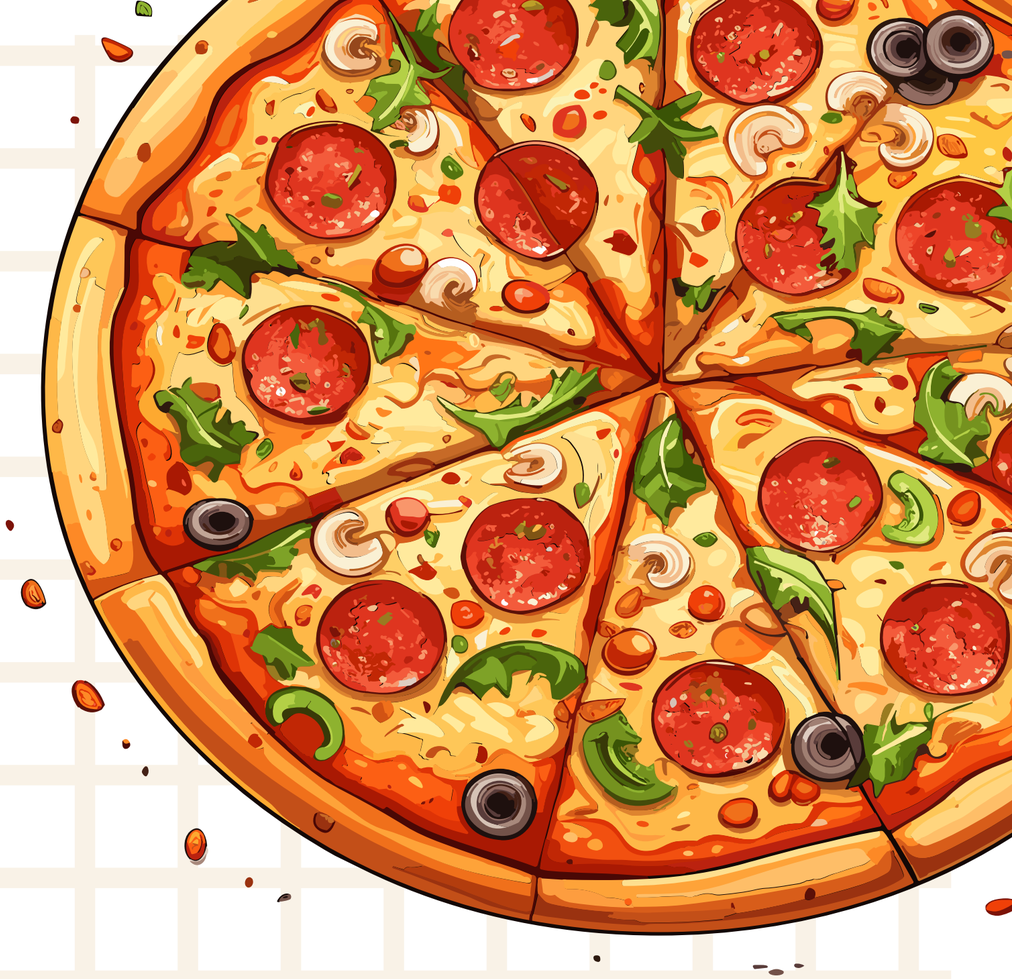

# 2.

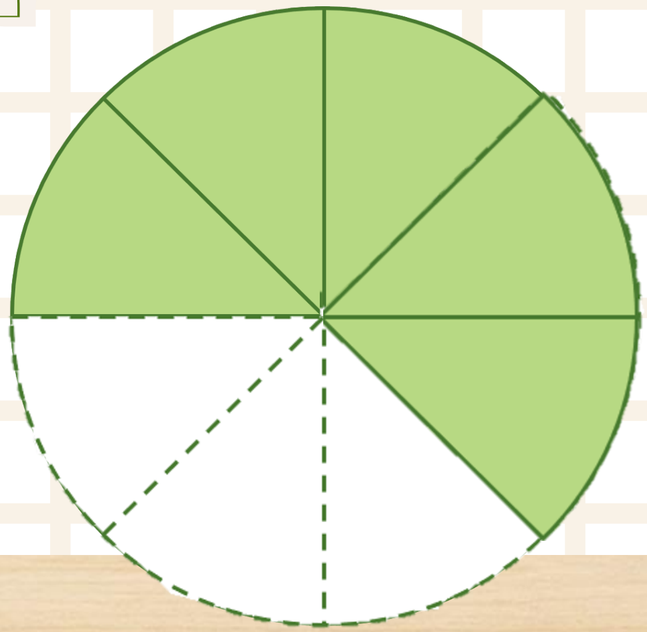

Viết phép tính thích hợp với mỗi hình (theo mẫu):

**Mẫu:**

$$\frac{5}{8} - \frac{2}{8} = \frac{3}{8}$$

# 2. Viết phép tính thích hợp với mỗi hình (theo mẫu):

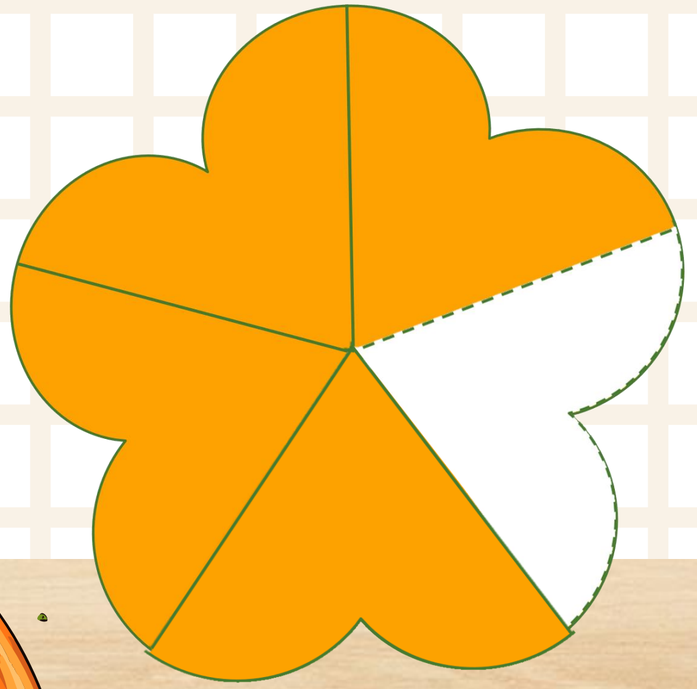

$$\frac{4}{5} - \frac{1}{5} = \frac{3}{5}$$

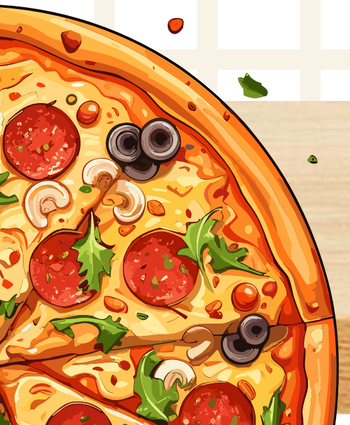

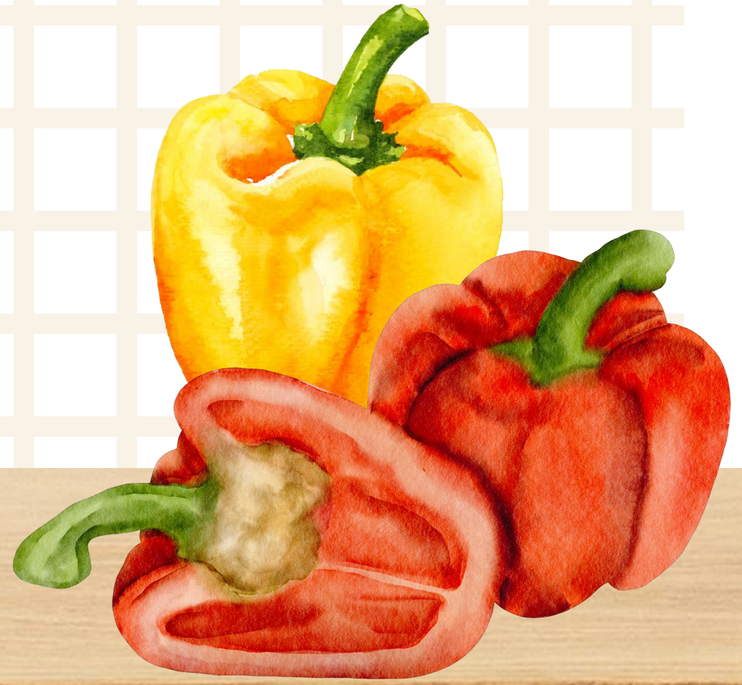

# 2.

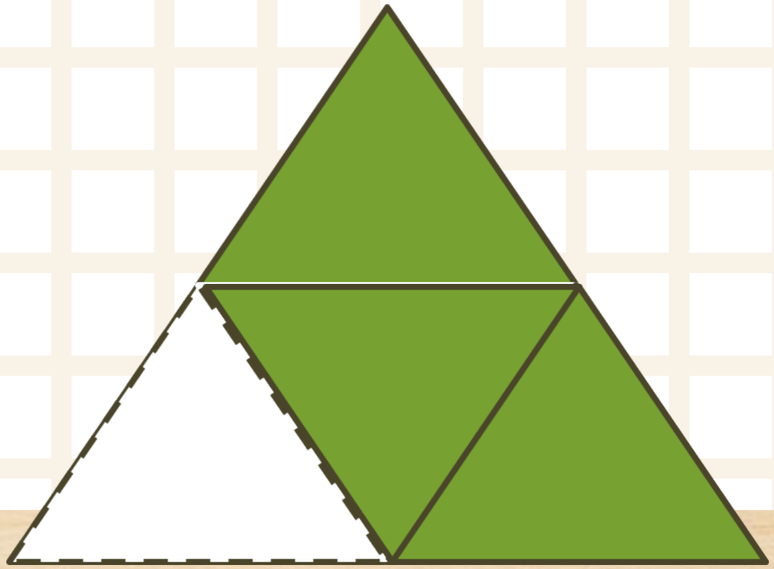

Viết phép tính thích hợp với mỗi hình (theo mẫu):

$$\frac{3}{4} - \frac{2}{4} = \frac{1}{4}$$

# 2. Viết phép tính thích hợp với mỗi hình (theo mẫu):

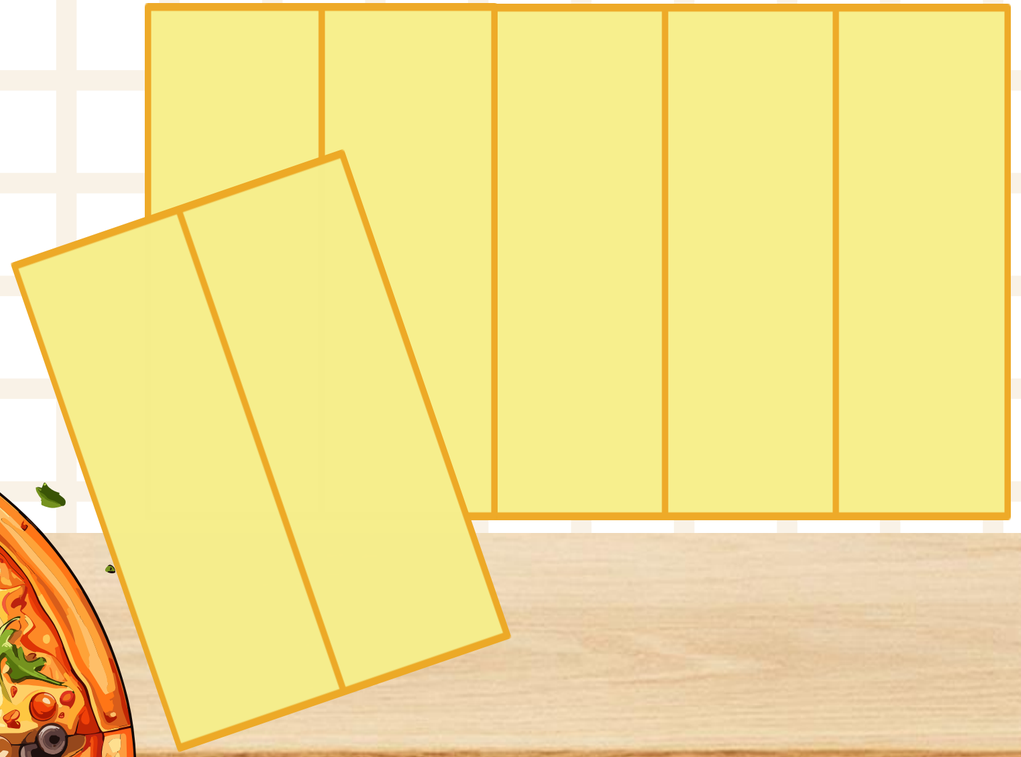

$$\frac{5}{5} - \frac{2}{5} = \frac{3}{5}$$

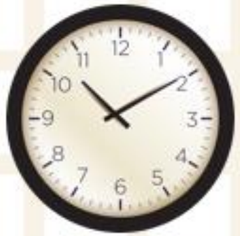

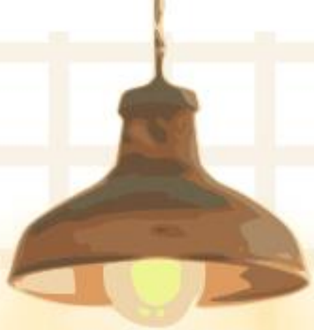

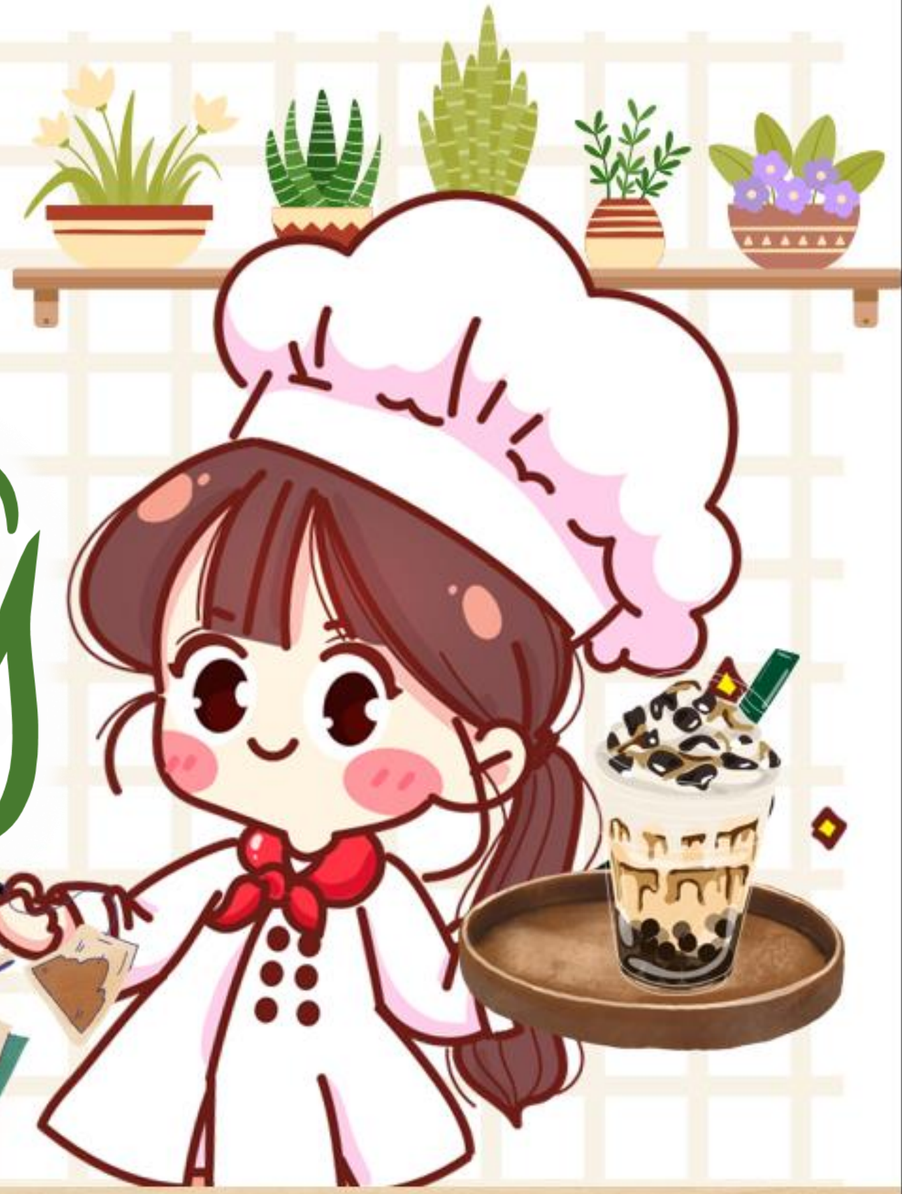

# VẬN DỤNG

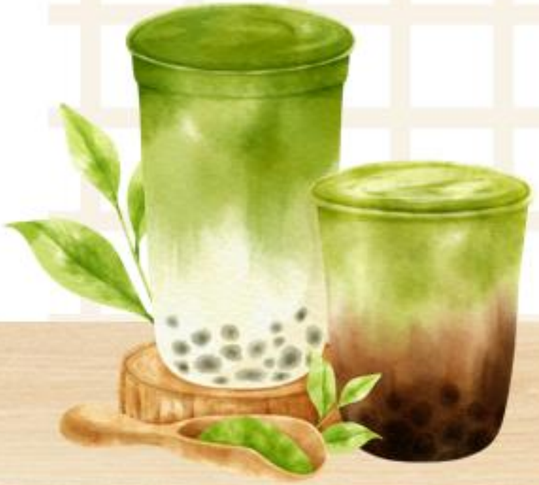

Bạn Hoa dành khoảng thời gian một ngày cho việc học, giải trí, đi ngủ và giúp bố mẹ làm việc nhà. Em hãy viết phép tính để tính được số phần thời gian Hoa đã giúp bố mẹ làm việc nhà.

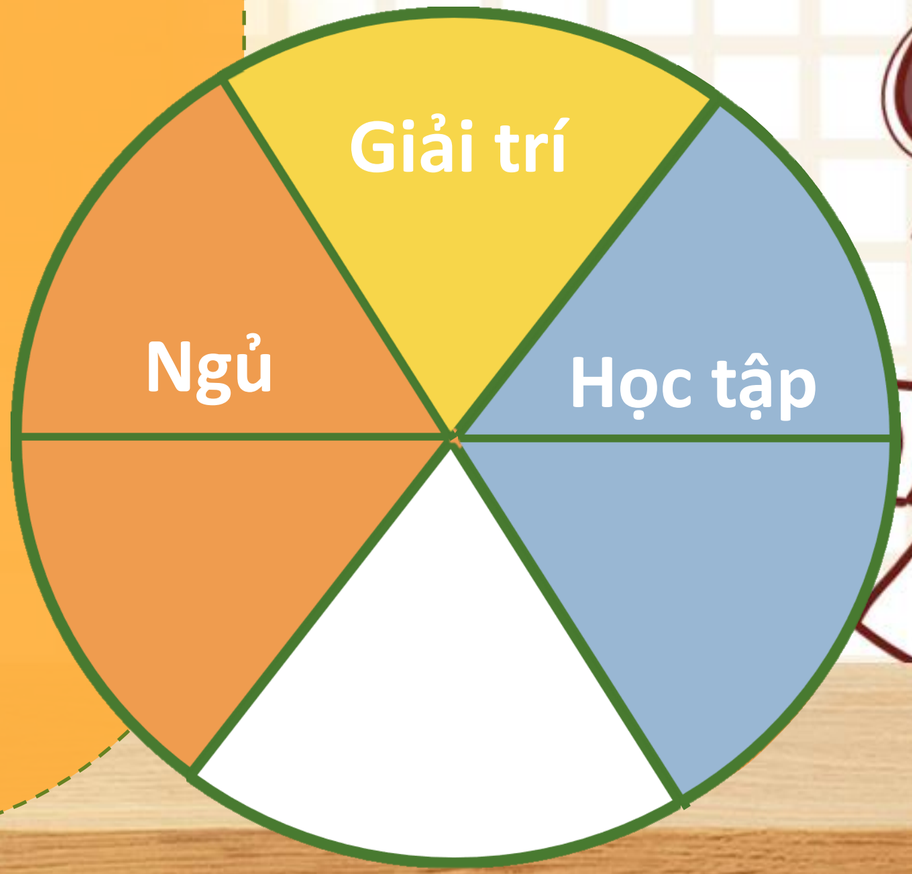

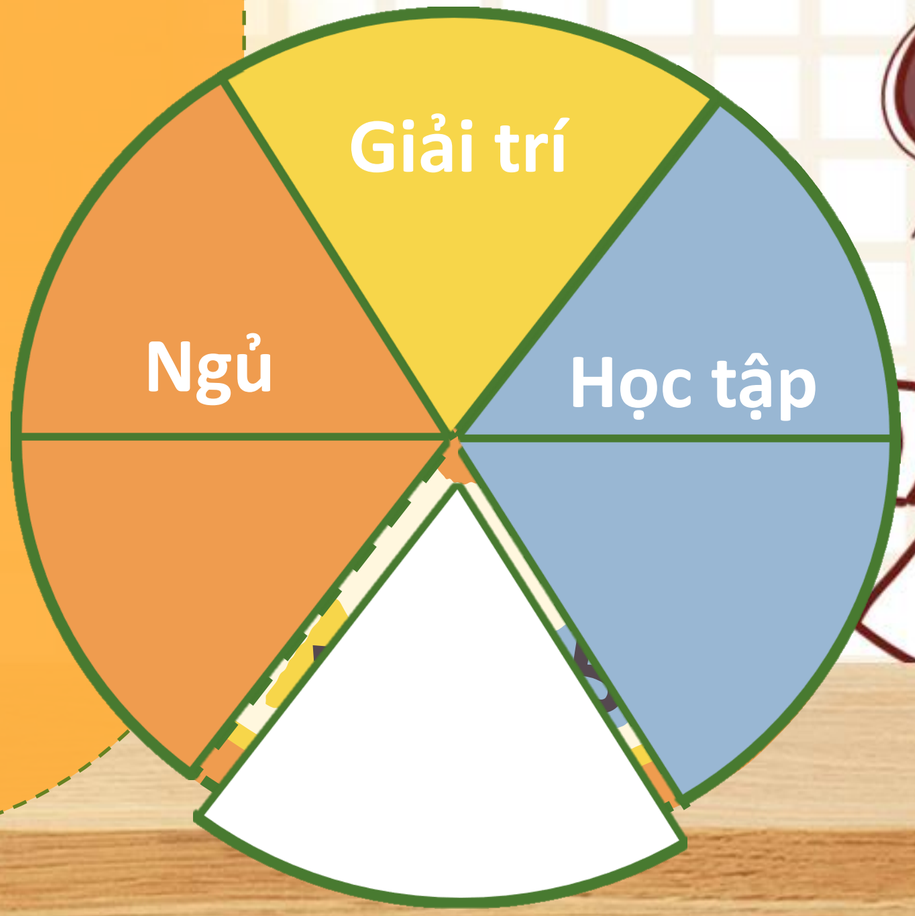

Thời gian Hoa giúp bố mẹ

làm việc nhà là:

$$\frac{6}{6} - \frac{2}{6} - \frac{1}{6} - \frac{2}{6} = \frac{1}{6}$$

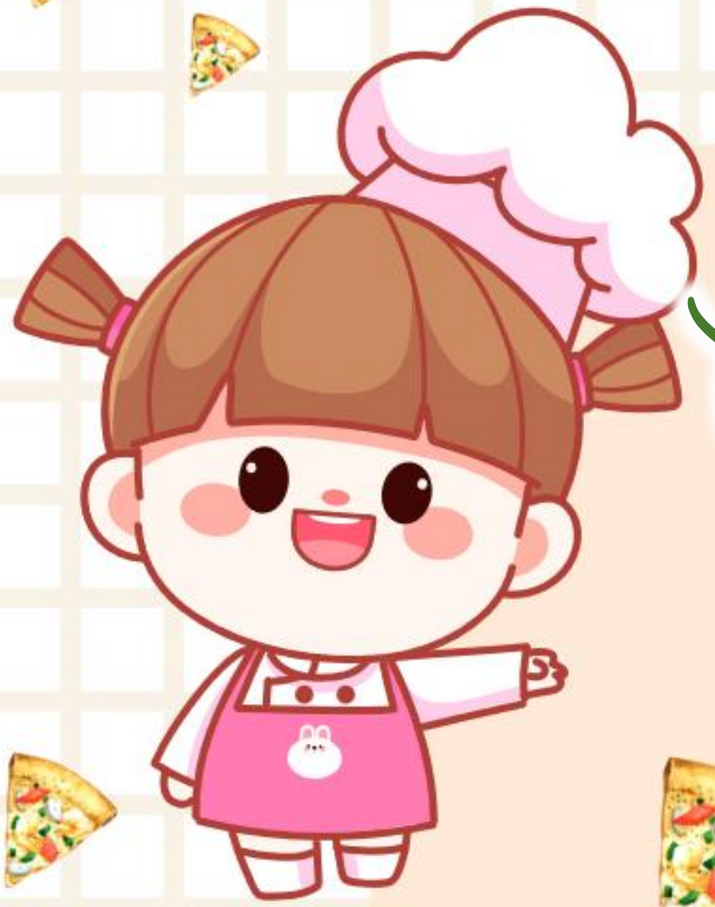

# CHÚC CÁC EM HỌC TỐT

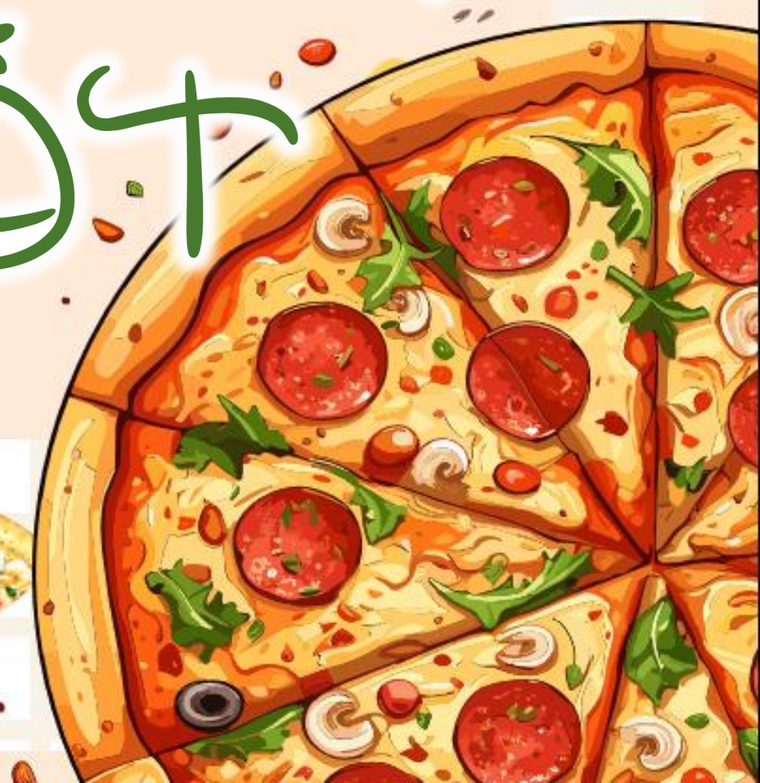